INSTRUÇÕES PARA A REDAÇÃO

- » O rascunho da redação deve ser feito no espaço apropriado;
- » O texto deve ser escrito à tinta, na folha própria, ematé 30 linhas.
- » A redação que apresentar cópia dos textos da Proposta de Redação ou do Caderno de Questões terá o número de linhas copiadas desconsiderado para efeito de correção.

Receberá nota zero, em qualquer das si tuações expressas a segui r, a redação que:

- » Tiver **10 (DEZ)** linhas escritas, sendo considerada insuficiente;
- » Fugir ao tema ou que não atender ao tipo dissertativo-argumentativo;
- » Apresentar proposta de intervenção que desrespeite os direitos humanos;
- » Apresentar parte do texto deliberadamente desconectada como tema proposto.

TEXTOS MOTIVADORES

TEXTO I

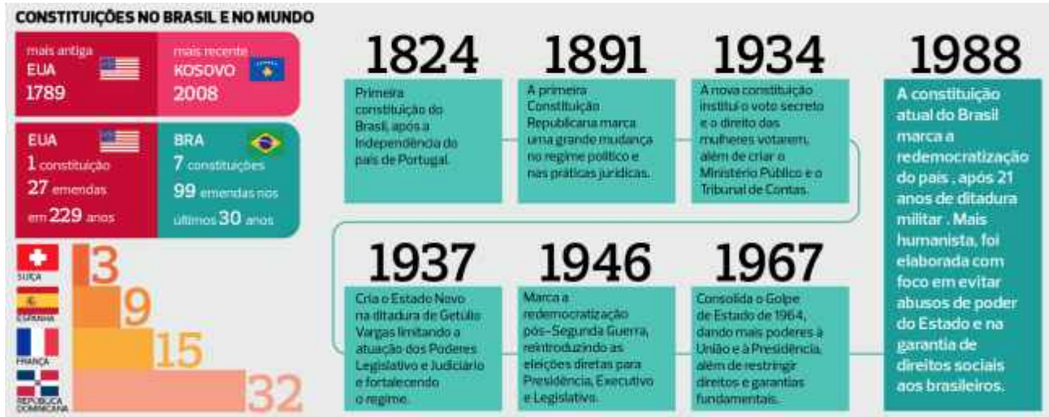

Consti tui ção brasi lei ra completa 30 anos

Documento que marcou a abertura democráti ca do País e a garanti a de di rei tos soci ai s já recebeu quase 100 emendas

Ao completar 30 anos, a Constituição Federal do Brasil é ummarco da redemocratização do País e se diferencia pelo perfil humanitário e a garantia de direitos sociais. A sétima Constituição Brasileira foi promulgada em 5 de outubro de 1988 após 20 meses de intenso debate envolvendo representantes da sociedade civil e especialistas j urídicos, além do Congresso Nacional.

O lançamento da atual Constituição marcou o processo de redemocratização do País após 21 anos de regime militar. O documento trouxe mecanismos para evitar abusos do poder do Estado, visando evitar os excessos ocorridos durante a ditadura.

"A Constituição brasileira deve ser vista dentro de umcontexto histórico. Ela espelha o momento emque foi criada, após anos de ditadura. Procurou proteger os cidadãos do Estado e, ao mesmo tempo, colocar limites no Estado. Por isso visa a garantia dos direitos", pontua Daniel Martins Boulos, professor do Insper e mestre-doutor emDireito Civil.

Entre os avanços importantes feitos pela Constituição, destaca-se a garantia de direitos fundamentais, como saúde, educação, moradia e o sistema de previdência social para a população, além de afirmar a legitimidade dos direitos civis e políticos no Brasil. Para isso, vinculou-se contribuições via impostos e tributos que subsidiamesses direitos.

Foi apenas a partir de 1988, por exemplo, que os brasileiros passarama contar como Sistema Único de Saúde (SUS), que garante acesso à saúde por toda a população. Apesar de receber muitas críticas dentro do País, o modelo é considerado umdos maiores e melhores sistemas de saúde públicos no mundo.

Disponível em https://www.insper.edu.br/conhecimento/direito/constituicao-brasileira-completa-30-anos/Acesso em 03 set. 2018.

TEXTO II

Consti tui ção brasi lei ra é de país de pri mei ro mundo, di z Ayres Bri tto

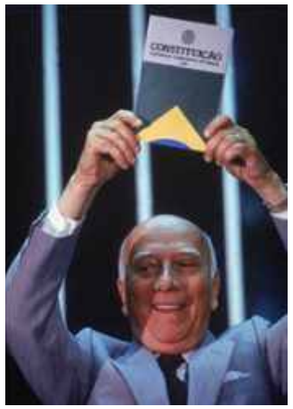

No ano em que a Constituição faz 30 anos, o ministro aposentado do Supremo Tribunal Federal (STF) Carlos Ayres Britto afirma que o texto é um dos melhores do mundo. “Essa Constituição nos torna um país juridicamente primeiro-mundista. “Se temos andado mal das pernas é porque temos andado de costas para esta Constituição. Nós não precisamos morar em outro país. Precisamos morar em outro Brasil e vamos chegar lá.”, afirma.

Ministro do STF de 2003 a 2012, Ayres Britto é o primeiro entrevistado do programa Constituição 30 anos, que estreia na TV Senado nesta quinta-feira, às 20h. No programa, parlamentares, funcionários do Congresso, jornalistas, pesquisadores e juristas revelam detalhes da Constituinte e discutem a atualidade do texto constitucional.

Questionado sobre a atuação do tribunal, criticada por juristas e parlamentares como ativismo judicial, Ayres Britto argumentou que “tudo afunila para o Supremo, o que é compreensível. É preciso mesmo que haja um Poder que fale por último”. Ele não considera que isso gere um desequilíbrio entre os poderes. Para o jurista, recorrer ao STF é inerente à democracia, como resultado do fenômeno de popularização da Constituição.

Ayres Britto faz críticas às 99 emendas que a Carta ganhou nos 30 anos de vigência: “tem sido mexida com uma fecundidade de hamster”. Em vez de mudanças no texto ou nova Assembleia Constituinte — defendida por alguns em tempos de crise — ele sugere reinterpretações do texto pelo próprio Supremo Tribunal Federal. “Não vamos mudar essa constituição por outra, vamos vitalizá-la. É uma bíblia jurídica, de credo democrático, e democracia a gente sabe: é pegar ou pegar. Fora da democracia, nada presta”, defende.

Disponível em www12.senado.leg.br/noticias. Acesso em 03 set. 2018.

TEXTO III

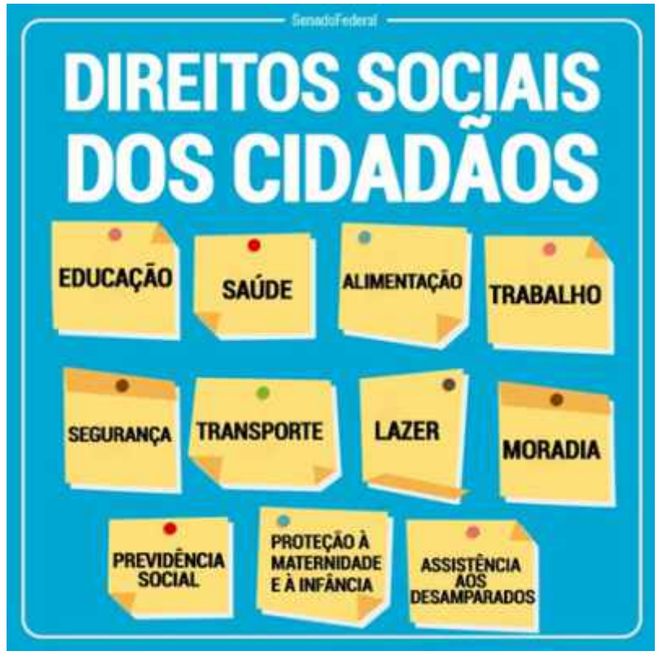

A Constituição Federal de 1988 possui um capítulo exclusivo sobre o tema (Capítulo II – DOS DIREITOS SOCIAIS,) em que são mencionados os direitos sociais: “[...] a educação, a saúde, a alimentação, o trabalho, a moradia, o transporte, o lazer, a segurança, a previdência social, a proteção à maternidade e à infância, a assistência aos desamparados [...]”.

Disponível em http://nucleodecidadaniaativa.blogspot.com Acesso em 01 out. 2018 .

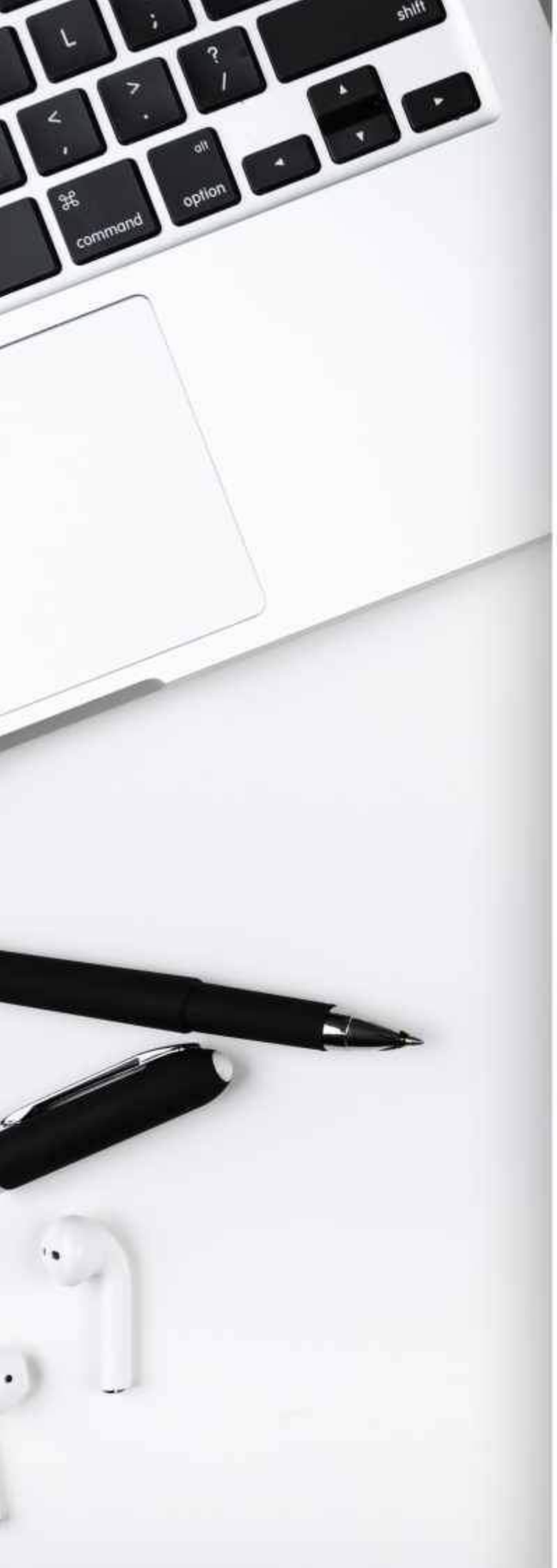

TEXTO IV

A Constituição Federal e os Direitos Sociais Básicos ao Cidadão Brasileiro

Eudes Andre Pessoa

Os direitos sociais são aqueles que têm por objetivo garantir aos indivíduos condições materiais tidas como imprescindíveis para o pleno gozo dos seus direitos, por isso tendem a exigir do Estado uma intervenção na ordem social que assegure os critérios de justiça distributiva, assim diferentemente dos direitos a liberdade, se realizam por meio de atuação estatal com a finalidade de diminuir as desigualdades sociais, por isso tendem a possuir um custo excessivamente alto e a se realizar em longo prazo.

Tais direitos surgiram nos moldes atuais, em decorrência da Revolução Industrial no século XIX, que passa a substituir o homem pela máquina, gerando, como consequência o desemprego em massa, centuriões de misérias e grande excedente de mão de obra, tudo isso gerou evidentemente desigualdade social, fazendo com que o Estado se visse diante da necessidade de proteção ao trabalho e a outros direitos como: a saúde, a educação, ao lazer, entre outros.

Contudo, os direitos sociais tiveram realmente seu ápice como marxismo e o socialismo revolucionário, já no século XX que trouxeram uma nova concepção de divisão do trabalho e do capital, por isso entende-se que os direitos sócios foram aceitos nos ordenamentos jurídicos por uma questão política, e não social isso é para evitar que o socialismo acabasse por derrubar o capitalismo.

O artigo 6º da Constituição Federal de 1988 se refere de maneira bastante genérica aos direitos sociais por excelência, como o direito a saúde, ao trabalho, ao lazer entre outros. Partindo desse pressuposto os direitos sociais buscam a qualidade de vida dos indivíduos, no entanto apesar de estarem interligados faz-se necessário, ressaltar e distinguir as diferenças entre direitos sociais e direitos individuais. Portando os direitos sociais, como dimensão dos direitos fundamentais do homem, são prestações positivas proporcionadas pelo Estado direta ou indiretamente, enunciadas em normas constitucionais, que possibilitam melhores condições de vida aos mais fracos, direitos que tendem a realizar a equalização de situações sociais desiguais, são, portanto, direitos que se ligam ao direito de igualdade.

Na sua grande maioria, os direitos sociais dependem de uma atuação do Estado, razão pela qual grande parte dessas normas é de eficácia limitada. Ainda, valem como pressupostos do gozo dos direitos individuais na medida em que cria condições materiais mais propícias ao aferimento da igualdade real, o que, por sua vez, proporciona condição mais compatível como exercício efetivo da liberdade.

A Constituição Federal de 1988 teve uma grande preocupação especial quanto aos direitos sociais do brasileiro, quando estabelecendo uma série de dispositivos que assegurassem ao cidadão todo o básico necessário para a sua existência digna e para que tenha condições de trabalho e emprego ideais. Em suma, todas as formalidades para que se determinasse um Estado de bem-estar social para o brasileiro foram realizadas, e estão na Constituição Federal de 1988.

Disponível em http://www.ambito-juridico.com.br. Acesso em 01 out. 2018.

PROPOSTA DE REDAÇÃO

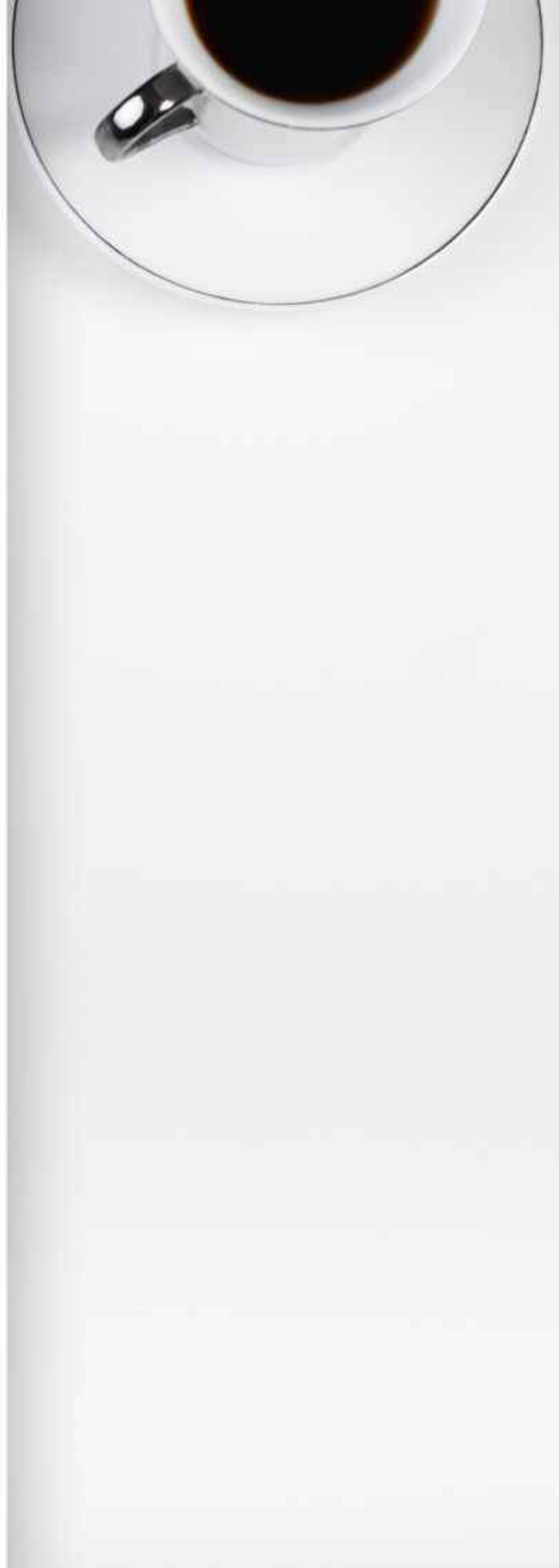

A partir da leitura dos textos motivadores e com base nos conhecimentos construídos ao longo de sua formação, redija um texto dissertativo-argumentativo em norma padrão da língua portuguesa sobre o tema "**Os desafios do Brasil para garantir e ampliar os direitos sociais da nossa Constituição**", apresentando proposta de intervenção que respeite os direitos humanos. Selecione, organize e relacione, de forma coerente e coesa, argumentos e fatos para defesa de um ponto de vista.

LINGUAGENS, CÓDIGOS E SUAS TECNOLOGIAS

Questões de 01 a 05 (Inglês)

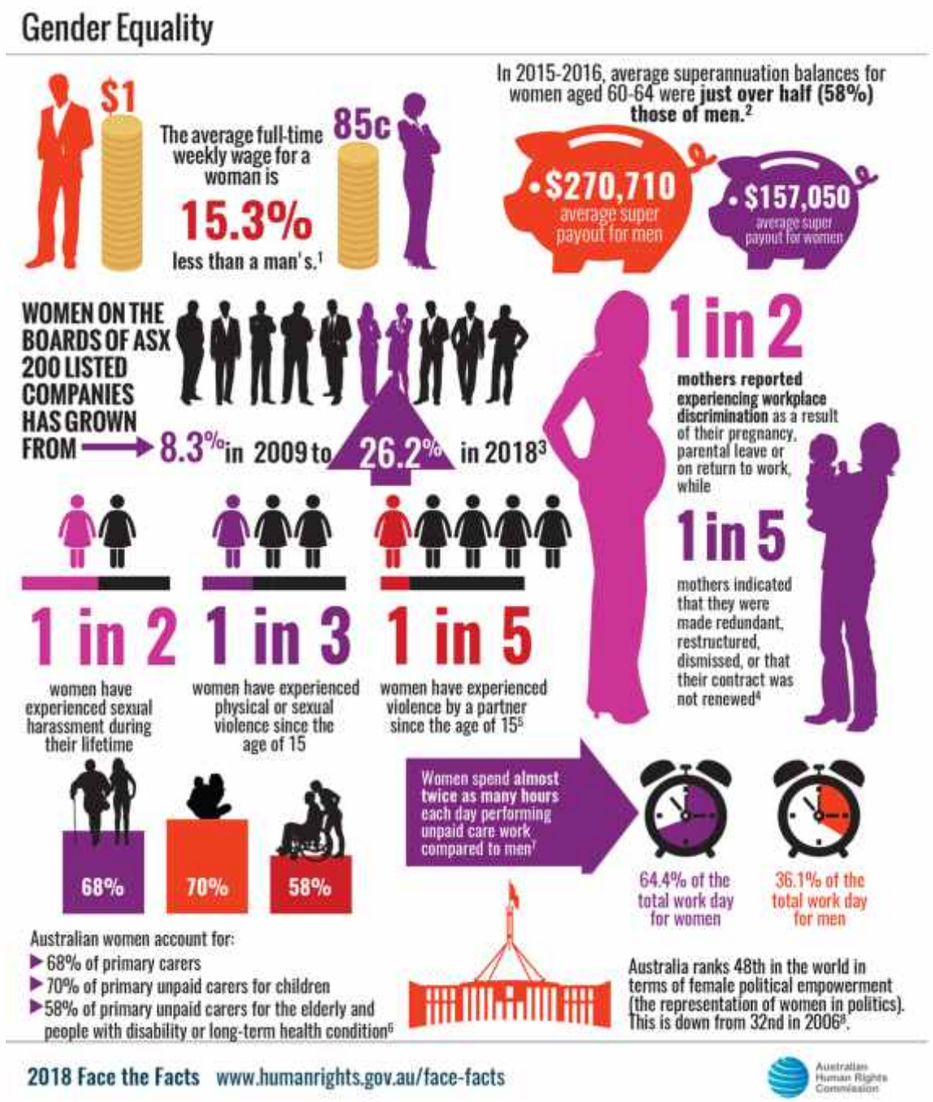

Disponível em https://www.humanrights.gov.au/education/face-facts/face-facts-gender-equality-2018 Acesso em 02 out. 2018.

COMENTÁRIO: Ao se traduzir o trecho "***1 in 3 women had experienced physical or sexual violence since the age of 15***" (1 em cada 3 mulheres sofreu violência física ou sexual desde os 15 anos de idade ", atesta-se a assertiva correta como **letra C**.

QUESTÃO 01

O gênero textual infográfico tem sido bastante utilizado nos mais variados meios de comunicação. Considerando o infográfico "Gender Equality", infere-se que

A) o crescimento da mulher no mercado de trabalho foi de quase 18% nos últimos 10 anos.
B) a média de salário entre homens e mulheres que trabalham por meio turno é superior aos 15% para os homens.
C) uma em cada três mulheres já sofreu violência sexual ou física por seus parceiros a partir da idade de 15 anos.
D) mais de 50% das mulheres relataram terem sofrido discriminação no ambiente de trabalho por estarem gestantes.
E) as mulheres passamduas vezes mais horas do dia desempenhando trabalho não remunerado quando comparadas aos homens.

QUESTÃO 02

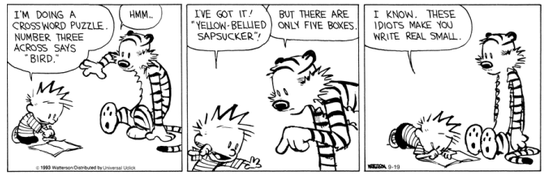

Disponível em https://www.gocomics.com/calvinandhobbes. Acesso em 02 out. 2018.

A tirinha é um gênero textual de cunho humorístico – às vezes político e social que se utiliza de diálogos normalmente curtos. Da tirinha em análise, compreende-se que

A) o tigre concorda com a resposta fornecida por Calvin.
B) houve um erro nas orientações para o preenchimento da palavra-cruzada.
C) o tigre dá uma dica para facilitar no preenchimento das palavras-cruzadas.
D) Calvin conseguiu encontrar a palavra correta para o jogo de palavras-cruzadas.
E) como solução, Calvin acredita que para preencher os espaços, basta reduzir o tamanho das letras.

COMENTÁRIO: Calvin, o garoto da tirinha que está conversando com o tigre, está fazendo um jogo de palavras cruzadas. O garoto tenta encontrar a palavra que preenche as lacunas, mas ao ser indagado pelo tigre que o número de letras da resposta encontrada é superior aos espaços fornecidos, o mesmo retruca dizendo que o elaborador do jogo é um idiota por deixar os espaços insuficientes, forçando-o a ter que reduzir o tamanho de sua letra. Assegurando como correta a **alternativa E**.

QUESTÃO 03

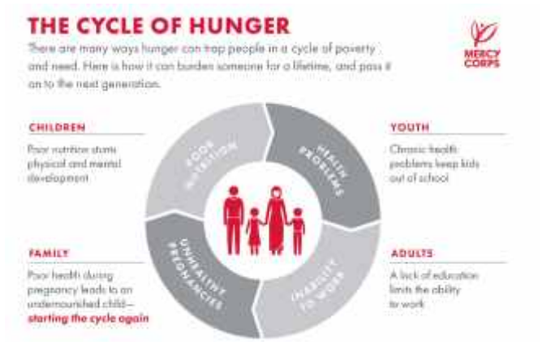

Disponível em https://www.worldhunger.org/world-child-hunger-facts. Acesso em 02 out. 2018.

O infográfico traz informações a respeito do ciclo da fome. No entanto, há incoerência na seguinte afirmação:

A) Na infância, ela compromete o desenvolvimento físico e intelectual.
B) Na adolescência compromete a saúde e, por consequência, a evasão escolar.
C) Uma vez imerso no ciclo da fome, existem poucas formas de se mudar essa realidade.
D) A desnutrição durante a gestação desencadeia um novo ciclo de agravamento da pobreza.
E) A falta de formação educacional provocada pela fome torna-se um fator limitante para o acesso ao trabalho.

COMENTÁRIO: O texto que tem como título "*O Ciclo da Fome*" informa que existem muitas maneiras pela qual a fome pode aprisionar as pessoas na pobreza e com isso pode se tornar um fardo durante a sua existência e repassar o problema para as futuras gerações. O mesmo destaca quatro pontos; os problemas crônicos de saúde que mantêm as crianças fora da escola, a falta de formação que limita as habilidades de trabalho, a desnutrição que provoca sequelas físicas e mentais e a saúde precária durante a gestação que leva a desnutrição infantil e que renova o ciclo da fome. No entanto, não há nenhuma informação que garanta que uma vez entrando nesse ciclo, não exista a possibilidade de mudar essa realidade. Fato que torna a **alternativa C** a correta para a referida questão.

QUESTÃO 04

Brazil probes California firm for 'biopiracy' of tropical fruit açaí

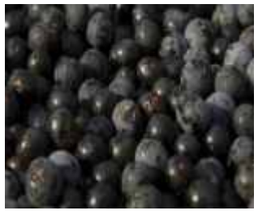

BRASILIA (Reuters) - Brazilian prosecutors said on Tuesday that they were investigating a U.S. company for alleged 'biopiracy,' accusing it of illegally using genetic components of the tropical berry açaí in nutritional supplements it sells.

The federal prosecutors office for the northern state of Amapá, a main producer of açaí, said that the company Sambazon Inc had used the genetic material of the fruit without permission.

Biopiracy is the unlawful appropriation or commercial use of biological materials, such as medicinal plant extracts, that are native to a particular country without providing fair financial compensation to its people or government.

Rich in antioxidants and amino acids, açaí is thought to be one of the most nutritional fruits of the Amazon basin and has become a favorite for health-conscious Californians.

The Brazilian government's environmental agency Ibama fined Sambazon 75,000 reais ($20,000) last year for not obtaining permission to use açaí genetic material for technological development. In its defense, the company said its products were made by simply adding ingredients to açaí pulp.

The new investigation seeks compensation for the communities that produce açaí in the Amazon rainforest in Amapá state, from where Sambazon imports the fruit, the federal prosecutor in charge of the investigation, Rodolfo Lopes, told Reuters.

Disponível em: https://www.reuters.com/article/us-brazil-biopiracy/brazil-probes-california-firm-for-biopiracy-of-tropical-fruit. Acesso em 02 out. 2018 (adaptado).

Os textos jornalísticos apresentam, prioritariamente, a função referencial, ou seja, o caráter informativo. O artigo em destaque traz marcas textuais que se aproximam de uma notícia cujo foco é informar que

A) o açaí é utilizado para fins nutricionais e medicinais, e é encontrado apenas na região do estado do Amapá.
B) o açaí é uma fruta rica em antioxidandes e aminoácidos, e é reconhecidamente considerada a fruta mais nutritiva da bacia amazônica.
C) a companhia Sambazon está sendo processada por realizar crime de biopirataria, utilizando, sem permissão, em seus produtos uma fruta tradicinal da região norteste do Brasil.
D) o IBAMA multou a empresa em 75 mil reais e a obrigou a pagar uma compensação por parte dos seus lucros para as comunidades produtoras da região do estado do Amapá.
E) a biopirataria é caracterizada pela apropriação ilegal ou uso comercial de materiais que são nativos de um determinado país sem fornecer uma compensação financeira justa para o seu povo ou governo.

COMENTÁRIO: O texto que trata em uma modalidade de crime já ocorrida no Brasil por outras vezes define o Crime de Biopirataria como: "***Biopiracy is the unlawful appropriation or commercial use of biological materials, such as medicinal plant extracts, that are native to a particular country without providing fair financial compensation to its people or government***" (a apropriação ilegal ou o uso comercial de materiais biológicos, tais como extratos de plantas medicinais, que são nativos de um determinado país sem oferecer compensação financeira justa ao seu povo ou governo.) o que torna a **alternativa E** como **correta** para a questão.

QUESTÃO 05

Massive Facebook data breach left 50 million accounts exposed

By Douglas Heaven

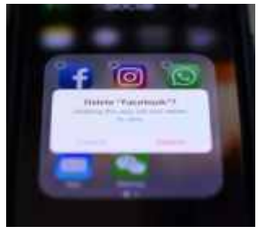

Facebook is being forced to apologise once again – this time for the biggest hack in its history. On Friday it announced that it had discovered an attack that exposed the personal details of 50 million accounts, including those of co-founder Mark Zuckerberg and chief operating officer Sheryl Sandberg. The attack also gave the hackers access to other services that people logged into using their Facebook account, such as Tinder, Instagram, Spotify and Airbnb.

To break in, the attackers exploited an interaction between several different bugs in Facebook's code, tricking the site into handing over the digital keys to individual accounts. When using the "View As" feature, which lets you see what your profile looks like to another user, a video-upload box was incorrectly left activated. Using this box to upload a video then generated a key that gave access to that other person's account.

Facebook says it has fixed the bug and reset the keys of the 50 million affected accounts as well as 40 million more that have appeared in a "View As" look-up in the last year. Users who have been affected will have been logged out of Facebook on all their devices and will have a notification at the top of their news feed when they log back in. Facebook says there is no need for anyone to change their password.

Disponível em https://www.newscientist.com/article/2181099-massive-facebook-data-breach-left-50-million-accounts-exposed/. Acesso em: 28 set. 2018 (adaptado).

A segurança nas redes sociais é um tema contemporâneo relevante e que afeta milhões de usuários no mundo todo. O texto em destaque informa que

A) o Facebook instalou um novo programa em sua plataforma que garante segurança total aos seus usuários.
B) pela primeira vez o Facebook teve que pedir desculpas oficiais aos seus usuários devido aos erros em seus aplicativos.
C) os dados das contas de cinquenta milhões de usuários, incluindo os de Mark Zuckerberg, foram invadidos por hackers.
D) o fundador do Facebook, Mark Zuckerberg, está sendo processado pelo vazamento de informações das contas privadas dos usuários.
E) apenas os serviços relativos ao Facebook foram comprometidos pelas invasões dos hackers, não havendo comprometimento de Instagram, Tinder, Airbnb e Spotify.

COMENTÁRIO: Ao se traduzir o trecho; "***On Friday it announced that it had discovered an attack that exposed the personal details of 50 million accounts, including those of co-founder Mark Zuckerberg and chief operating officer Sheryl Sandberg.***" (Na sexta-feira, o Facebook anunciou que havia descoberto um ataque que expôs os detalhes pessoais de 50 milhões de contas, incluindo as do co-fundador Mark Zuckerberg e do diretor de operações Sheryl Sandberg) entende-se como **correta** a **alternativa C.**

Questões de 06 a 15

QUESTÃO 06

Exagerado
(Cazuza)

Amor da minha vida
Daqui até a eternidade
Nossos destinos foram traçados
Na maternidade

Paixão cruel, desenfreada
Te trago mil rosas roubadas
Pra desculpar minhas mentiras
Minhas mancadas

Exagerado
Jogado aos teus pés
Eu sou mesmo exagerado
Adoro um amor inventado

Eu nunca mais vou respirar
Se você não me notar
Eu posso até morrer de fome
Se você não me amar (...)

E por você eu largo tudo
Carreira, dinheiro, canudo
Até nas coisas mais banais
Pra mimé tudo ou nunca mais (...)

Disponível em http://www.vagalume.com.br/cazuza/exagerado.html. Acesso em 18 mar. 2018.

Caracterizada por um entrelaçamento de linguagens, a música tem poder de associação de imagens criando a possibilidade de remeter o nosso olhar para textos e períodos literários diversos. As concepções artísticas presentes na letra permitem aproximá-lo das características do Romantismo, pois

A) o eu lírico feminino confessa seu sofrimento e desespero diante do ser amado.
B) há objetividade por parte do eu lírico ao descrever seus sentimentos e emoções.
C) a natureza descrita pelo eu lírico está vinculada a um lugar aprazível e amoroso.
D) o amor associa-se a uma condição de existência provocando reações extremas diante de uma frustração.
E) a morte é a sublimação do eu lírico diante da não-realização amorosa, o que provoca dor e desespero existencialista.

COMENTÁRIO: A abordagem de forma exagerada e com intensa subjetividade ao falar de sentimentos e emoções (angústias, tristezas, frustações, paixões, felicidades etc.) é uma marca do estilo literário romântico. Observe que a letra condiciona o amor ao exagero quando da associação de viver em função dele, assim como pode provocar obsessão e reações diante de uma frustração.

QUESTÃO 07

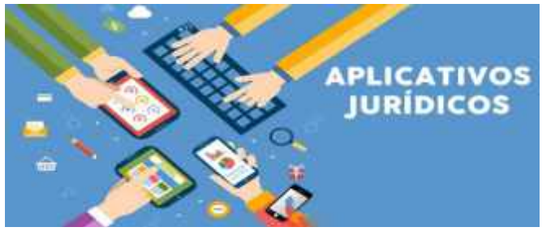

Cumprir prazos, economizar tempo em tarefas repetitivas, aumentar a produtividade e manter a rotina de trabalho mais organizada no escritório (e fora dele) são objetivos que todo advogado busca atualmente. Por conta disso, muitos profissionais adotam aplicativos jurídicos para gerenciar melhor suas tarefas e facilitar atividades rotineiras. Você advogado, que está sempre com a mesa e a pasta cheias de papel e livros, já imaginou trabalhar como auxilio de um smartphone?

Com os aplicativos jurídicos disponíveis para celulares e tablets, é possível facilitar o dia a dia, ganhar um tempo precioso no expediente, economizar um bom dinheiro, ser mais produtivo e também, mas não menos importante, compartilhar/armazenar informação com muito mais segurança.

Disponível em: https://www.diligeiro.com.br/blog/2017/08/11/aplicativos-para-advogados. Acesso em 19 set. 2018.

As novas tecnologias de comunicação e informação têm causado fortes impactos na vida social e profissional. Segundo o autor, um dos benefícios proporcionados pelos aplicativos jurídicos, é a(o)

A) diminuição do número de advogados, já que todas as informações jurídicas podem ser encontradas nesses aplicativos.
B) fato de os escritórios jurídicos substituírem funcionários por computadores para aumentar a produtividade.
C) cumprimento de prazos de modo mais eficaz, embora haja a umaditamento dos gastos.
D) eliminação da necessidade de consultas presencias entre advogados de todo o país.
E) ganho de tempo no trabalho e, consequentemente, aumento da produtividade.

COMENTÁRIO: A) **INCORRETA** – A diminuição da quantidade de advogados não é um benefício dos aplicativos jurídicos. B) **INCORRETA** – O texto não trata a substituição de funcionários por computadores como uma vantagem. C) **INCORRETA** – Os aplicativos não aumentam os gastos dos escritórios jurídicos. D) **INCORRETA** – O texto não versa sobre a eliminação dos encontros presenciais entre advogados. E) **CORRETA** – O texto cita o ganho de tempo e o aumento da produtividade como benefícios dos aplicativos jurídicos.

QUESTÃO 08

Poema tirado de uma notícia de Jornal

João Gostoso era carregador de feira livre e morava no morro da Babilônia numbarracão semnúmero.
Uma noite ele chegou no bar Vinte de Novembro
Bebeu
Cantou
Dançou
Depois se atirou na Lagoa Rodrigo de Freitas e morreu afogado.

BANDEIRA, M. **Poesia Completa e Prosa** Rio de Janeiro. Editora Nova Aguilar, 1983.

Os escritores da 1ª fase modernista optaram por valorizar o cotidiano e usar de linguagem prosaica, especialmente na poesia. O lirismo marcante e a temática de Bandeira estão presentes no poema no instante em que

A) a objetividade do fato noticiado no jornal supera o valor poético.
B) descreve-se uma ação banal mesclada a uma linguagem coloquial.
C) a reorganização das palavras retiradas do jornal desqualifica o teor poético.
D) a linguagem polissêmica não evidencia o drama descrito pelo poema-jornal.
E) o caráter narrativo é predominante, o que o caracteriza como uma prosa poética.

COMENTÁRIO: Manuel Bandeira utiliza a linguagem poética em um poema com características de texto em prosa. A proposta modernista de abordagem de temas do cotidiano e o uso de linguagem coloquial se fazem presentes no texto que retrata um drama da realidade social brasileira.

QUESTÃO 09

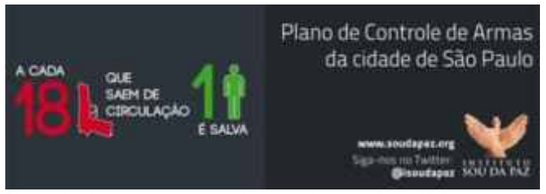

Disponível em http://www.soudapaz.org/desarmasp/. Acesso em 01 out. 2018.

A Propaganda Institucional é uma forma de publicidade que não se refere ao produto em si, mas à empresa ou à instituição, visando à disseminação de ideias. Ao elaborar essa peça, o autor vale-se de diversos planos de expressão como intuito de

A) sensibilizar a população brasileira sobre os efeitos do desarmamento.
B) atribuir maior expressividade ao texto com a finalidade de criar e mudar comportamentos e hábitos.
C) admoestar as pessoas da cidade de São Paulo para que alguma medida seja tomada, vislumbrando melhores resultados.
D) intimidar as pessoas da cidade de São Paulo a aderir a campanha, posto que o número de armas é muito expressivo.
E) alertar a sociedade paulista sobre o tema em voga, visto que os resultados são esperançosos, caso a medida seja tomada.

COMENTÁRIO: A **publicidade institucional** destina-se, sobretudo, a alertar os consumidores para determinados aspectos da vida em sociedade, nomeadamente os de prevenção, informações e implementação de regras de vida (exemplo: campanhas de solidariedade, de prevenção de trânsito, etc.). No caso desse texto, o intuito é promover no leitor uma mudança de comportamento, fazendo com que a relação entre o verbal e o não verbal gere maior expressividade.

QUESTÃO 10

8 atitudes essenciais para se tornar um advogado de sucesso

Como ser um advogado de sucesso? Para atuar como advogado é necessário, primeiramente, a aprovação no Exame de Ordem Mas, se transformar numadvogado de sucesso é umprocesso muitas vezes longo, que exige muita dedicação e força de vontade.

Depois de anos emumcurso de Direito, muitas vezes seguido por especializações, mestrados e doutorados, você pode pensar que se tornar umadvogado de sucesso está garantido. Infelizmente, não é bemassim

Por mais que o conhecimento acadêmico seja o primeiro grande passo para uma prática de advocacia de qualidade, o mercado competitivo de hoje exige mais que isso.

Na hora de conquistar um novo cliente ou fidelizar os que você já possui, é preciso ter diferenciais que destacarão o seu escritório dos outros.

Pensando nisso, listamos atitudes essenciais para se tornar umadvogado de sucesso. Veja a quais são!

1. Esteja de olho nas oportunidades
2. Tenha visão empreendedora
3. Seja organizado
4. Mantenha a cabeça aberta para as novas tecnologias
5. Valorize o trabalho emequipe
6. Domine o poder da persuasão e da comunicação interpessoal
7. Entenda a importância de fortalecer a cultura dentro e fora da empresa
8. Construa sua reputação comcalma e paciência

Disponível em https://www.aurumcombr/blog. Acesso em 19 set. 2018.

O fragmento alude a atitudes necessárias para o sucesso de advogados. Quanto à natureza linguística emque se fundamenta, o texto temcaráter, predominantemente,

A) narrativo, ao apresentar elementos próprios dessa tipologia, como espaço, enredo, tempo e personagens.
B) injuntivo, visto que sugere como se deva comportar um profissional do Direito em seu ambiente de trabalho e fora dele.
C) dissertativo-expositivo, uma vez que apresenta a finalidade de explicar a conduta de advogados de sucesso semse preocupar coma emissão de opinião.
D) dissertativo-argumentativo, pois se utiliza de adjetivos e exemplos que conduzem o leitor a diferenciar bons e maus advogados a partir do questionamento "Como ser umadvogado de sucesso?".
E) descritivo pela excessiva qualificação do profissional do Direito, o qual é definido como um ser de personalidade fria e calculista: ora comprometido coma profissão, ora mercenário diante dos clientes.

COMENTÁRIO: A) **INCORRETA** – O texto não apresenta os elementos típicos da narração. B) **CORRETA** – Predomina no texto a injunção ao sugerir comportamento aos profissionais do Direito. C) **INCORRETA** – Há, no texto, a emissão de opinião e, principalmente, a sugestão de atitudes para um advogado ter êxito. D) **INCORRETA** – O texto não é uma defesa de um ponto de vista, mas sim uma orientação de comportamento. E) **INCORRETA** – O texto não é descritivo, pois não objetiva definir e/ou qualificar os advogados.

QUESTÃO 11

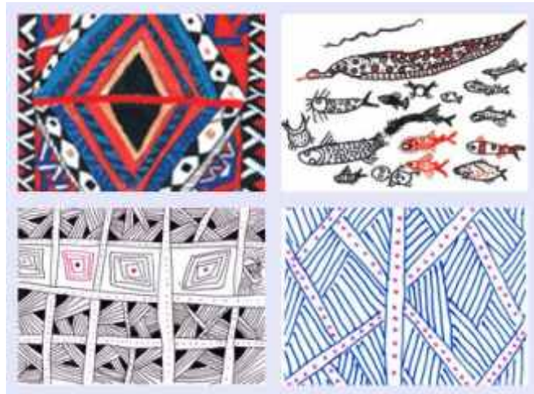

Arte indígena Kusiwa do Amapá tem reavaliação inédita pelo Iphan

Os Wajãpi, povos indígenas do grupo linguístico Tupi-Guarani vivem em cerca de quarenta aldeias agrupadas no estado do Amapá. Eles desenvolveram uma linguagem única, uma mistura de arte gráfica e verbal chamada **Arte Kusiwa** Esta forma artística corporal, diretamente vinculada às antigas tradições orais ameríndias, possui vários significados de diferentes níveis sociológicos, culturais, estéticos, religiosos e metafísicos. Os indígenas usam composições de padrões Kusiwa nas costas, na face e nos braços. A pintura é para todos os dias e quando os adultos se pintam, os jovens aprendema fazer composições de kusiwarã no corpo. Da Kusiwa constitui a estrutura genuína da sociedade Wajãpi e seu significado vai muito além de sua função de arte gráfica. Abarca um sistema vasto e complexo comuma maneira original de compreender, perceber e estar eminteração como universo. Esse repertório codificado de conhecimentos tradicionais evolui de forma permanente por que os artistas indígenas renovam constantemente os temas, inventando novos padrões.

Registrada como Patrimônio Cultural Imaterial do Brasil e da Humanidade, a pintura corporal e arte gráfica Kusiwa, produzida por índios Wajãpi, vão passar por uma reavaliação após 10 anos do recebimento do título. A reavaliação é inédita no país comrelação aos bens considerados imateriais, segundo o Instituto do Patrimônio Histórico e Artístico Nacional (Iphan).

As obras indígenas dos Wajãpi também foramtitulada pela Unesco como Obra-Prima do Patrimônio Oral e Imaterial da Humanidade, em 2003, e depois como Patrimônio Cultural Imaterial da Humanidade, em 2008, segundo o Iphan.

Povos Indígenas no Brasil Disponível em<http://photos1.blogger.com>. Acesso em 28 jul. 2014 (adaptado).

A arte e a cultura indígena dos povos Waj ãpi representam desafios à sociedade brasileira em relação à criação de políticas públicas voltadas para o reconhecimento, respeito e valoração dessas etnias. O registro como patrimônio cultural pretende, dentre outras possibilidades,

A reforçar o caráter material da arte Kusiwa como forma de divulgação das crenças indígenas e sua consequente preservação.
B realçar a construção de memória e o reconhecimento social das práticas culturais indígenas que são baseadas emcrenças arcaicas.
C garantir a sua manutenção e conhecimento de modo a permitir que as novas gerações se comprometamam valorizar, preservar e perpetuar.
D afirmar o respeito e a relevância das manifestações corporais de movimentos comuns na região amazônica como intuito de torná-las homogêneas.
E constituir a ideia de que a arte indígena contemporânea se aproxima das formas urbanas de expressão corporal e, por isso, devemser reconhecidas.

Textos para a questão 12.

TEXTO I

As linguagens artísticas nascemda necessidade humanas de se comunicar e agir no mundo, de estabelecer diferentes maneiras de dialogar sobre tudo o que o ser humano percebe, vive e sente. Linguagens que foram criadas por pessoas que precisavamcontar sobre suas experiências, manifestar expressões, opiniões e poéticas. Os artistas criaramme continuam a criar linguagens na arte. (...)

Em cada tempo e lugar, as linguagens tiveram um modo e umpropósito ao serem criadas, e também receberamalgumtipo de valor ou grau de importância. (....)

LITUARI, S. [et al]. **Por toda parte**. São Paulo: FTD, 2014.

TEXTO II

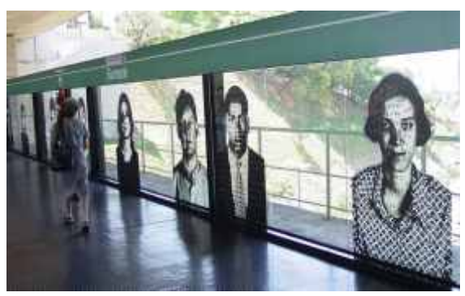

FLEMMING, A. Estação Sumaré do Metrô de São Paulo. Tinta cerâmica sobre o vidro, 175 cm x 125 cm x 1 cm. Disponível em: http://fotografia.folha.uol.com.br/galerias/13511-arte-no--metro. Acesso em 10 mar. 2018.

Alex Flemming (1954-) tem pesquisado e desenvolvido uma arte mista. Ele usa tanto a linguagemverbal quanto a visual. Ao entrar e sair dos trens na estação do metrô, emSão Paulo, o público encontra fotografias de pessoas comuns acrescidas de intervenções feitas pelo artista que colocou trechos de poemas de vários autores sobre os rostos retratados.

QUESTÃO 12

Na poética de Alex Flemming, observa-se um exemplo de como as linguagens podemse misturar. Analisando os textos, compreende-se que o artista

A questiona o conceito de arte com função utilitarista para priorizar uma arte lúdica e distante do seu tempo e lugar.
B apresenta a perspectiva de linguagens artísticas pautadas no caráter autobiográfico a fim de despertar o interesse na sua vida artística.
C estabelece uma proposta de diálogo comas pessoas, desejando que o público que frequenta a estação de metrô "converse" comsua obra.
D direciona o fazer artístico para uma semântica rebuscada que revela o seu pragmatismo poético ao usar fotos de pessoas comuns atribuindo a elas umpoema.
E relaciona a linguagem não verbal com a verbal por meio de fotografias e poesias com o intuito de chamar a atenção para desconexão entre arte e cotidiano.

QUESTÃO 13

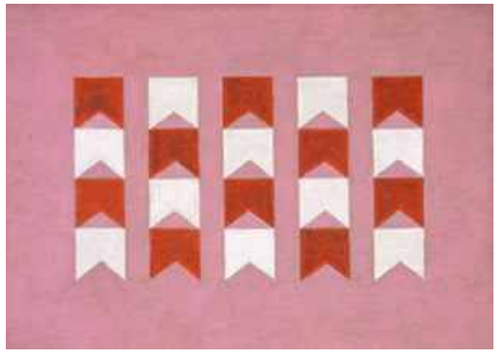

VOLPI, **A. Bandeirinhas** (1960). Têmpera sobre tela, 116 x 73 cm. Coleção particular.

O italiano radicado em São Paulo Alfredo Volpi (1886-1988), por volta dos anos 1950, inspirando pelo Concretismo que dominava as artes plásticas, começa a desenhar fachadas de casas do interior e, emseguida, suas famosas "bandeirinhas". Estas apresentam

A geometrização e abstração, com destaque para os jogos de ângulos, retas, cores e ritmos.
B o aspecto figurativo, o monocromático nas figuras lineares e dramaticidade comumnas obras.
C a observação da natureza combase eminpressões pessoais e sensações visuais imediatas.
D valorização das cores, sombras e luz, e representam os contrates comênfase na religiosidade.
E a intensidade na criação de objetos e cenas, assim como o registro da emoção subjetiva emcores e linhas.

COMENTÁRIO: O registro dos diversos patrimônios culturais indígenas reforça a importância da pluralidade cultural. O reconhecimento dos bens culturais intangíveis que se relacionam à identidade, suas características peculiares e à ação dos grupos sociais permitem a continuidade dessa forma de patrimônio, assim como a sua disseminação e preservação.

COMENTÁRIO: Ao olhar os rostos das pessoas, que, para os passageiros do metrô, podem ser desconhecidas, o artista propõe ao público que se aproxime da obra e, motivados pela curiosidade, percebam letras, palavras, imagens, e com isso, pensem a respeito. É o exemplo de arte voltada para a função utilitarista, ou seja, reflexiva e social. Um exemplo de instalação que, no caso, manifesta-se como arte pública que mistura várias linguagens artísticas.

COMENTÁRIO: Alfredo Volpi foi artista plástico ítalo-brasileiro. É considerado um dos principais artistas do modernismo brasileiro. Destacou-se com pinturas representando casas antigas e bandeirinhas de festas juninas (sua marca registrada) usando de abstração e geometrização. A **letra B** apresenta características renascentistas com exceção da expressão "dramaticidade". A **letra C** refere-se ao Impressionismo. Na **letra D**, têm-se características do Barroco. E na **letra E**, há características da vanguarda expressionista.

Texto para as questões 14 e 15.

Língua

Caetano Veloso

Gosto de sentir a minha língua roçar a língua de Luís de Camões
Gosto de ser e de estar
E quero me dedicar a criar confusões de prosódias
E uma profusão de paródias
Que encurtemdores
E furtemcores como camaleões
Gosto do Pessoa na pessoa
Da rosa no Rosa
E sei que a poesia está para a prosa
Assimcomo o amor está para a amizade
E quemhá de negar que esta lhe é superior?
E deixe os Portugais morreremà míngua
Minha pátria é minha língua
Fala Mangueira! Fala!

Flor do Lácio Sambódromo Lusamérica latimempó
O que quer
O que pode esta língua?

Disponível em: https://www.letras.mus.br/caetano-veloso/44738/. Acesso em: 14 ago. 2018.

QUESTÃO 14

No trecho da canção "Língua", de Caetano Veloso, destaca a formação do português quanto

A) ao caráter multicultural dessa língua.
B) à distinção entre ele e outras línguas.
C) ao crescimento do prestígio internacional da língua portuguesa.
D) à influência dos estrangeirismos na formação da língua portuguesa.
E) à equiparação dessa língua às demais como afirmação da identidade cultural.

QUESTÃO 15

Considerando os propósitos comunicativos do texto, observa-se a predominância das funções

A) fática e referencial.
B) poética e emotiva.
C) poética e metalinguística.
D) poética e conativa.
E) metalinguística e fática.

COMENTÁRIO: O texto procura destacar a valorização da pluriculturalidade da língua brasileira, evidenciando aspectos relativos a sua formação. Essa valorização pode ser evidenciada por diversos aspectos presentes no versos: ORIGEM DO PORTUGUÊS DO BRASIL: "Gosto de sentir a minha língua roçar a língua de Luís de Camões"; ELEMENTOS FONOLÓGICOS (vocalização das palavras segundo os tipos de fala, sotaques e ritmos do ponto de vista da acentuação, entoação, entre outros): "E quero me dedicar a criar confusões de prosódias"; VALORIZAÇÃO DA PLURICULTURALIDADE BRASILEIRA (menção às mais variadas culturas, sejam estas: musicais, poéticas, literárias entre diversas outras, sendo as "cores" uma representação metafórica de cada cultura de um país diferente através da influência desses diversos povos, transformados segundo nossos próprios conceitos de cultura: "E furtem cores como camaleões"; REFERÊNCIAS AO POETA PORTUGUÊS FERNANDO PESSOA E AO COMPOSITOR BRASILEIRO NOEL ROSA: "Gosto do Pessoa na pessoa/Da rosa no Rosa".

COMENTÁRIO: No texto, os jogos de palavras, a exploração de recursos estéticos e estilísticos (metáfora, assonância, aliteração, polissíndeto, citação, alusão, dentre outros) e a seleção lexical apontam para a FUNÇÃO POÉTICA da linguagem. A METALINGUÍSTICA pode ser apontada no ato de o eu poético refletir sua preocupação com o uso da própria língua, suas origens, influências e formação visando a discerni-la das demais, apontando para a sua originalidade e variedade de usos.

MATEMÁTICA E SUAS TECNOLOGIAS

Questões de 16 a 30

QUESTÃO 16

Ana Luíza desej a comprar umpresente para sua amiga Janine. Passeando por umshopping encontrou uma promoção na compra de blusas femininas, o preço delas estava com30% de desconto sobre os preços cobrados na semana anterior. No período dessa liquidação, uma blusa era vendida por R$ 147,00.

Qual o valor, emreais, do desconto oferecido na compra dessa blusa?

A) 210,00.
B) 190,00.
C) 96,00.
D) 63,00.
E) 44,10.

COMENTÁRIO:

$$\frac{147}{70\%} = \frac{x}{30\%} \Longrightarrow x = 63\ reais$$

QUESTÃO 17

Um investidor possui R$ 160.000,00. Ele aplica 30% do que possui em um negócio que rende j uros simples a uma taxa de 3% ao mês, durante 2 meses e aplica o restante emoutro modelo de negócio que rende 2% ao mês durante 2 meses também. Ao final desse período, esse investidor possui

A) R$ 168.000,00.
B) R$ 164.300,00.
C) R$ 165.200,00.
D) R$ 166.300,00.
E) R$ 167.360,00.

COMENTÁRIO: O rendimento da aplicação de 30% será dado por:

$$M = 0{,}3 \cdot 160000 \cdot (1 + 0{,}03 \cdot 2) \Longrightarrow M = 50.880\ reais$$

O rendimento da aplicação de 70% será dado por:

$$M = 0{,}7 \cdot 160000 \cdot (1 + 0{,}02 \cdot 2) \Longrightarrow M = 116480\ reais$$

O montante final é **R$ 167.360,00**.

QUESTÃO 18

Alex Lima pediu R$ 14.000,00 emprestado à taxa de 12% ao ano, no regime de capitalização simples. Sabendo-se que Alex pagou R$ 5.040,00 de juros, qual foi o período, emanos, durante o qual o dinheiro esteve emprestado?

A) 3.
B) 3,5.
C) 4.
D) 2,5.
E) 6.

COMENTÁRIO:

$$J = C \cdot i \cdot t \Longrightarrow 5040 = 14000 \cdot 0{,}12 \cdot t \Longrightarrow t = 3\ anos$$

QUESTÃO 19

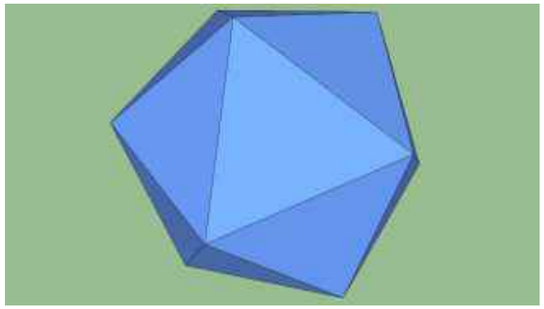

Marcelo resolveu presentear sua amada, Flávia, com uma joia em formato de icosaedro regular. Como ele sempre foi um amante da geometria, teve a curiosidade de calcular a área da superfície desse sólido.

(use $\sqrt{3}$ = 1,7)

Sabendo que a medida da aresta desse icosaedro é igual a 1cm, o valor da área desse sólido, em cm^2, é igual a

A 10,4.
B 8,5.
C 6,8.
D 12,3.
E 7,7.

COMENTÁRIO: O icosaedro é um dos poliedros de Platão. Um icosaedro regular possui 20 faces no formato de um triângulo equilátero. Como o triângulo equilátero é de lado 1, teremos que a área de uma das faces do icosaedro será dado por:

$$A_{\triangle} = \frac{1^2\sqrt{3}}{4} = \frac{\sqrt{3}}{4} = 0{,}425\ cm^2$$

Como o icosaedro possui 20 faces, a área total é $20 \cdot 0{,}425 = 8{,}5\ cm^2$

QUESTÃO 20

Picos é um município brasileiro do estado do Piauí. Conforme estimativa populacional, sua população é de 78.002 habitantes. Geograficamente, a cidade é cortada pelo rio Guaribas e situa-se na região centro-sul do Piauí. Está entre as 50 melhores cidades do interior para se morar, segundo a Revista Exame. O seu mapa se assemelha a um triângulo cujos lados medem 33 km, 33 km e 44 km. Desta forma, o valor da área aproximada da cidade de Picos, em km^2, é igual a
(Use: $\sqrt{5}$ = 2,23)

A 640.
B 740.
C 540.
D 680.
E 600.

COMENTÁRIO: Como o triângulo possui dois lados iguais, o triângulo será isósceles. Logo, a altura relativa a base do triângulo será dada por:

$$33^2 = h^2 + 22^2 \Rightarrow h^2 = 1089 - 484 \Rightarrow h\sqrt{605}$$

$$h = 11 \cdot 2{,}23 = 24{,}53km$$

Logo, a área será dada por:

$$A = \frac{24{,}53 \cdot 44}{2} \cong 540\ km^2$$

QUESTÃO 21

Paulo adquiriu um terreno no interior de uma cidade e desejou construir um muro. Ele fez um estudo e concluiu que para se fazer um muro de 34m² serão necessários 3 trabalhadores.

Quantos trabalhadores serão necessários para construir um muro de 102m²?

A 6.
B 8.
C 9.
D 10.
E 12.

COMENTÁRIO:

$$\frac{34}{102} = \frac{3}{x} \Rightarrow x = 9$$

QUESTÃO 22

A cultura bacteriana é uma técnica dirigida e controlada do crescimento de colônias de bactérias, a fim de facilitar o seu estudo. O crescimento de bactérias em diferentes meios de cultura fornece as primeiras informações para a análise do potencial de crescimento em cada meio. Um biomédico, utilizando o meio Ágar sangue (AS), analisou o crescimento do *Staphylococcus spp* e modelou esse crescimento através da função $N = N_0 \cdot e^{rt}$, em que N_0 é o número inicial e r é a taxa de crescimento relativo.

Sendo assim, de posse da função, o tempo necessário para que a bactéria *Staphylococcus spp* dobre, se a taxa de crescimento contínuo é 5% ao minuto, é (ln2 = 0,69) de

A 52 minutos e 04 segundos.
B 31 minutos e 22 segundos.
C 27 minutos e 34 segundos.
D 17 minutos e 10 segundos.
E 13 minutos e 48 segundos.

COMENTÁRIO:

$$2N_0 = N_0 \cdot e^{0,05 \cdot t} \Rightarrow 2 = e^{0,05 \cdot t} \Rightarrow \ln 2 = 0,05 \cdot t \Rightarrow t = \frac{0,69}{0,005} = 13 \text{ min e } 48s.$$

QUESTÃO 23

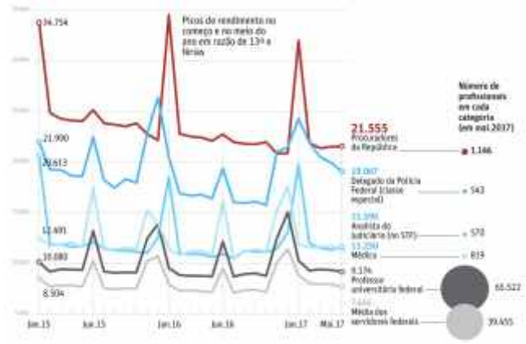

O Ministério Público Federal aprovou em 2017 um pedido de reajuste salarial de 16,38% para os procuradores, apesar do cenário de crise econômica. O infográfico a seguir mostra a evolução dos salários de carreiras públicas no âmbito federal.

Disponível em: http://arte.folha.uol.com.br/poder/2017/08/02/salarios-procuradores/. Acesso em: 27 set. 2018.

Sobre as informações contidas no infográfico, infere-se que

A o salário dos procuradores federais no mês de janeiro de 2015 é, aproximadamente, 73,7% maior do que os salários dos analistas do judiciário no mês de janeiro de 2017.
B no mês de junho de 2016, os salários dos professores universitários é 10% maior do que a média dos servidores federais no mesmo mês.
C o maior salário recebido por um procurador da república foi no mês de fevereiro de 2017.
D no mês de maio de 2015, o salário de um delegado da polícia federal foi, aproximadamente, quinze mil reais a menos do que o salário de um médico.
E em janeiro de 2009, o salário do professor universitário foi aproximadamente 21% maior que a média dos servidores federais.

COMENTÁRIO: Salário dos procuradores federais em janeiro de 2015: R$ 34.754,00
Salário dos analistas do judiciário em janeiro de 2017: R$ 20.000,00, aproximadamente

Assim,

$$\left(\frac{34754 - 20000}{20000}\right) \cdot 100\% \cong 73,77\%$$

QUESTÃO 24

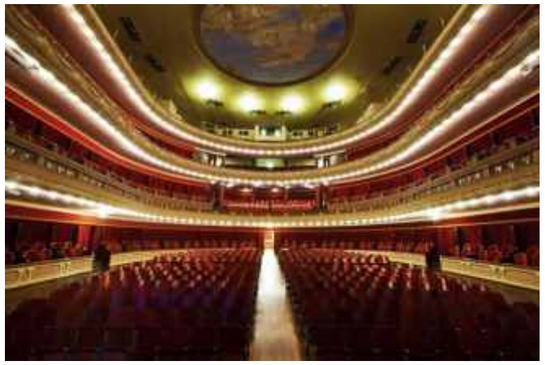

Após anos em desuso, o teatro Coliseu, localizado em Santos – SP, foi restaurado e reinaugurado em 2006 com gastos superiores a R$ 20 milhões. Infelizmente, em 2016, um pedaço da parede no lado da Rua Braz Cubas desabou, levando a interdição do teatro.

Disponível em http://www.portaldoavcb.com.br/teatro-coliseu-em-santos-sp-libera-camarotes-sem-o-avcb/ Acesso em: 27 set.2018.

O formato dos camarotes superiores do teatro assemelha-se a curva de uma parábola de equação $y = -x^2 + 22x - 85$, e o palco é limitado às pontas dos camarotes. Os engenheiros desejam marcar o ponto médio do segmento que determina o comprimento da borda do palco. Assim, o ponto médio dista da ponta dos camarotes

A) 09 metros.
B) 11 metros.
C) 18 metros.
D) 20 metros.
E) 22 metros.

COMENTÁRIO: O ponto médio do palco será dado pelo X_v da função que representa a curva dos camarotes superiores. Assim, temos que

$$x_v = \frac{-(22)}{2 \cdot (-1)} = 11$$

QUESTÃO 25

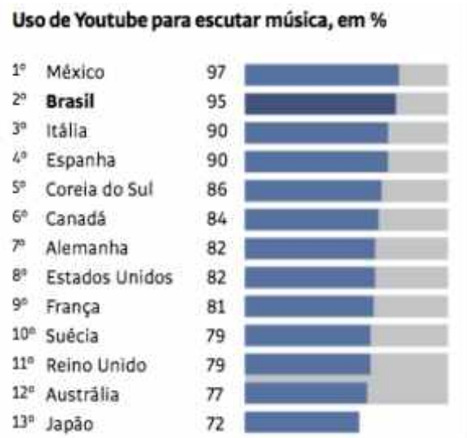

Os serviços de *streaming* é um dos principais motivos da indústria fonográfica vir se reerguendo depois de uma década de deflação dos rendimentos da indústria de música. Apesar desta crescente, no Brasil, os serviços de *streaming* ainda não é a principal ferramenta para quem quer escutar música, o Youtube é o campeão de acesso pelos brasileiros que querem ouvir música. O gráfico mostra a posição do Brasil em relação a outras nações nesse quesito.

Disponível em: http://arte.folha.uol.com.br/ilustrada/2017/musica-muito-popular-brasileira/mercado-da-musica/. Acesso em: 27 set.2018.

Observando os valores contidos no gráfico, a média é

A) 5% maior que a moda.
B) uma medida de dispersão.
C) 6% menor que a mediana.
D) 10 vezes maior que a moda.
E) aproximadamente 2,62% maior que a mediana.

COMENTÁRIO:
A média será dada por:

$$\frac{97 + 95 + 90 + 90 + 86 + 84 + 82 + 82 + 81 + 79 + 79 + 77 + 72}{13} \cong 84{,}15.$$

Os valores dispostos no gráfico já estão dispostos em ordem decrescente (do 1º ao 13º). Portanto, como temos 13 valores, a mediana será o 7º termo que corresponde ao valor da Alemanha (82).

Para determinação da moda, perceba que temos 3 valores que repetem a mesma quantidade de vezes (2 vezes), portanto a distribuição é trimodal, daí, a moda será 90, 82 e 79.

Assim, note que a média é maior que a mediana em, aproximadamente 2,62%

COMENTÁRIO: Calculando o imposto pago pela Bia:

$$\frac{507-408}{5024-4664}=\frac{y-72}{408}\Rightarrow\frac{99}{360}=\frac{y-408}{136}\Rightarrow y=445{,}40\ reais$$

Calculando o imposto pago pelo André:

$$\frac{210-72}{3784-2864}=\frac{y-72}{3400-2864}\Rightarrow\frac{138}{920}=\frac{y-72}{536}\Rightarrow y=152{,}40\ reais$$

Total pago pelo casal: 445,40 + 152,40 = 597,80 reais.

COMENTÁRIO:

$$\frac{15}{32}\quad\frac{80}{100}\quad\frac{10}{x}\quad\frac{8}{12}\quad\frac{5/5}{8/5}$$

$$\frac{10}{x}=\frac{32}{15}\cdot\frac{80}{100}\cdot\frac{12}{8}\cdot\frac{5/5}{8/5}\Rightarrow\frac{10}{x}=\frac{16}{10}$$

x = 6 dias e 6 horas.

QUESTÃO 26

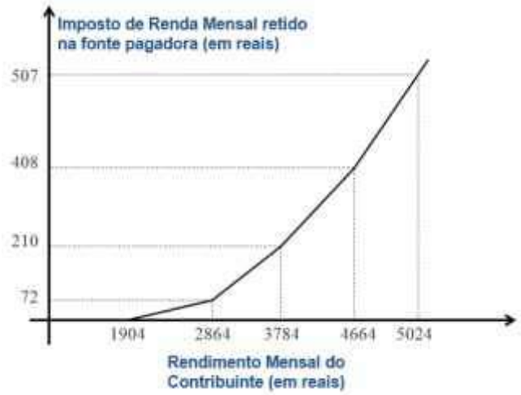

O gráfico dado apresenta o valor mensal a ser descontado na fonte pagadora referente ao Imposto de Renda de acordo como rendimento mensal do contribuinte:

O rendimento mensal do casal Bia e André é de R$ 4.800,00 e R$ 3.400,00, respectivamente. Ao receber o extrato de pagamento, eles percebem que o Imposto de Renda mensal devido já foi descontado na fonte pagadora. O desconto total referente ao Imposto de Renda mensal do casal foi de

A) R$ 467,40.
B) R$ 497,50.
C) R$ 547,60.
D) R$ 597,80.
E) R$ 627,30.

QUESTÃO 27

A construção de uma caixa d'água de 80 m³ de volume, que servirá para a irrigação de uma plantação de tomate, é realizada por 15 operários que trabalham 8 horas diárias em 10 dias. Quantos dias serão necessários para que 32 operários construam outra caixa d'água de 100 m³ de volume trabalhando 12 horas diárias e cuja dificuldade seja 3/5 superior?

A) 5 dias.
B) 5 dias e 4 horas
C) 6 dias.
D) 6 dias e 6 horas.
E) 7 dias.

QUESTÃO 28

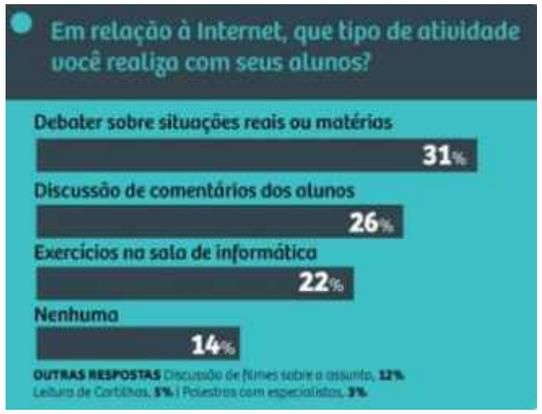

Comtantas opções de recursos tecnológicos disponíveis, aproveitar os benefícios da informática dentro da escola pode contribuir significativamente para o sucesso dos processos de ensino e aprendizagem. O infográfico a seguir apresenta uma pesquisa entre alunos e professores, de várias escolas do Brasil, sobre a utilização de internet, tanto durante as aulas, como fora delas. Um dos questionamentos levantado nessa pesquisa foi sobre que tipo de atividade o professor realiza comseus alunos. Vej a o resultado obtido para esse questionamento:

Se quiséssemos apresentar os resultados desse questionamento através de um gráfico de setores, o ângulo central do setor, que apresenta a resposta "EXERCÍCIOS NA SALA DE INFORMÁTICA", será um

A) ângulo agudo menor que 80°.
B) ângulo agudo maior que 80°.
C) ângulo reto.
D) ângulo obtuso menor que 95°.
E) ângulo obtuso maior que 95°.

QUESTÃO 29

Um estacionamento cobra R$ 2,50 pela primeira hora. A partir da segunda, cujo valor é R$2,00 até a décima segunda, cujo valor é R$ 0,20, os preços caem em progressão aritmética. Se um automóvel ficar estacionado 5 horas nesse local, seu proprietário gastará

A) R$ 5,52.
B) R$ 9,42.
C) R$ 15,10.
D) R$ 17,24.
E) R$ 22,50.

COMENTÁRIO:

$$\frac{100\%}{360°}=\frac{22\%}{x}\Rightarrow x=79{,}2°$$

COMENTÁRIO: Temos uma progressão aritmética de $a_1 = 2$ e $a_{11} = 0{,}20$ e queremos saber o valor pago até a_4 – já que nossa progressão começa na segunda hora, a quinta hora equivalerá ao

a_4. Sabendo que $a_n = a_p + (n-p).r$:

$a_{11} = a_1 + (11-1).r \Rightarrow 0{,}2 = 2 + 10r \Rightarrow 0{,}2 - 2 = 10r \Rightarrow -1{,}8 = 10r \Rightarrow r = -0{,}18.$

$a_4 = a_1 + (4-1).(-0{,}18) \Rightarrow a_4 = 2 - 0{,}54 \Rightarrow a_4 = 1{,}46.$

$a_3 = a_1 + (3-1).(-0{,}18) \Rightarrow a_3 = 2 - 0{,}36 \Rightarrow a_3 = 1{,}64.$

$a_2 = a_1 + (2-1).(-0{,}18) \Rightarrow a_2 = 2 - 0{,}18 \Rightarrow a_2 = 1{,}82.$

Desta maneira o total pago por cinco horas é: 2,5 + 2 + 1,82 + 1,64 + 1,46 = **R$9,42**.

QUESTÃO 30

Para cadastrar-se no site de inscrição do vestibular iCEV, uma pessoa precisa escolher uma senha composta por cinco caracteres, sendo três algarismos e duas letras (maiúsculas ou minúsculas). As letras e os algarismos podem estar em qualquer posição. Essa pessoa sabe que o alfabeto é composto por vinte e seis letras e que uma letra maiúscula difere da minúscula em uma senha. O número total de senhas possíveis para o cadastramento nesse site é dado por

A) $10^3 \cdot 52^2 \cdot \frac{5!}{3! \cdot 2!}$
B) $10^3 \cdot 52^2$
C) $10^3 \cdot 26$
D) $10^3 \cdot 26^2 \cdot 5!$
E) $10^3 \cdot 52^2 \cdot 5!$

COMENTÁRIO: Temos três letras (maiúsculas e minúsculas) e dois algarismos que podem se repetir logo temos:

$10.10.10.52.52 = 10^3.52^2$

A ordem pode ser trocada em 5! possibilidades, mas pode haver repetição (ex: aaa11) para excluir os casos repetidos devemos dividir por 3!2!

Assim, ficamos com:

$$10^3 \cdot 52^2 \cdot \frac{5!}{3!\,2!}$$

CIÊNCIAS HUMANAS E SUAS TECNOLOGIAS

Questões de 31 a 45

QUESTÃO 31

TEXTO I

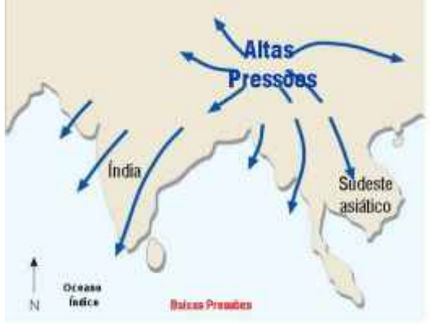

Monção de Inverno

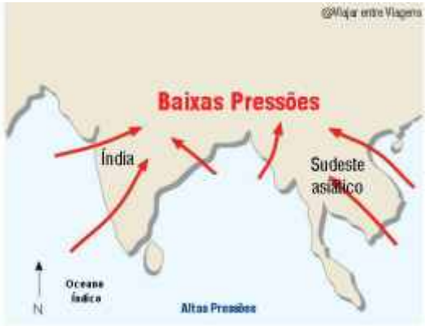

Monção de Verão

Disponível em https://www.viaj arentreviagens.pt/. Acesso em 18 set. 2018.

TEXTO II

Países como a Índia, Laos e o Vietnã, localizados no sudeste asiático, se beneficiam da influência dos ventos monções para o desenvolvimento de atividades econômicas, mais precisamente, na prática agrícola, no cultivo de arroz. Esse tipo de vento ocorre por meio da disparidade de temperatura referente ao aquecimento e resfriamento, entre a massa continental e o oceano índico, além da influência do relevo. No decorrer do inverno e verão ocorre uma troca na ordem das zonas de alta e baixa pressão.

Disponível em https://mundoeducacao.bol.uol.combr. Acesso em 18 set. 2018.

Levando em consideração a reportagem e o mapa, a ocorrência dos ventos de Monções de verão acontece no período de

A) alta pressão atmosférica no oceano, formando uma área ciclonal, com convergência de ventos e umidade.
B) baixa pressão atmosférica no país, formando uma área ciclonal, com convergência de ventos e umidade.
C) alta pressão atmosférica no país, formando uma área ciclonal, com convergência de ventos e umidade.
D) baixa pressão atmosférica no país, formando uma área anticiclonal, com divergência de ventos e umidade.
E) baixa pressão atmosférica no oceano, formando uma área anticiclonal, com divergência de ventos e umidade.

COMENTÁRIO: A) **INCORRETA:** período de baixa pressão atmosférica no país. B) **CORRETA**: Temos realmente o clima de Monções de verão, período de baixa pressão atmosférica no país, devido o ar quente formando uma área ciclonal, com convergência de ventos e umidade. C) **INCORRETA:** Monções de verão. D) **INCORRETA:** período de convergência de ventos e umidade. E) **INCORRETA:** formando uma área ciclonal, com convergência de ventos e umidade.

QUESTÃO 32

A devoção do Brasil

O achado da imagem de uma N. Sra. da Conceição, em terracota, por pescadores no rio Paraíba do Sul caracterizou o milagre de N. Sra. Aparecida, Padroeira do Brasil, e na devoção popular se tornou uma Virgem Negra.

No dia a 12 de outubro de 1717 foi pescado o corpo da imagem, e logo em seguida a cabeça. A partir desse momento os peixes começaram a abundar nas redes dos pescadores. A imagem, que logo ganhou fama de milagrosa, ficou ainda durante anos em casa de um dos pescadores. Sua popularidade gerou e gera até hoje uma larga iconografia sobre o seu achado, os seus milagres e o seu culto.

Disponível em http://www.museuafrobrasil.org.br/manifestacoes-culturais-do-brasil. Acesso em 13 set. 2018

Desde o século XVIII, o culto e a devoção à imagem de Nossa Senhora Aparecida faz em parte do imaginário coletivo religioso de muitos brasileiros, tornando-se assim, uma manifestação popular complexa e representativa por

A) incentivar a tolerância religiosa entre os fiéis.
B) representar a arte santeira do período colonial.
C) construir parte da identidade cultural brasileira.
D) expandir a fé católica entre as populações ribeirinhas.
E) congregar as crenças indígenas, africanas e portuguesas.

COMENTÁRIO: As crenças e as manifestações religiosas compõem as identidades culturais das sociedades ao longo da história. No caso da devoção a uma imagem de N. Sra. da Conceição, posteriormente ressignificada como N. Sra. Aparecida, por parte do povo brasileiro, percebe-se exatamente tal construção de identidade. Desta forma, o texto não aborda as questões de tolerância religiosa nem tampouco a expansão da fé católica. Quanto ao sincretismo cultural e religioso, tal devoção não contempla elementos da cultura indígena. Apesar de ser uma obra em terracota do século XVIII, o que está sendo celebrado não é a confecção do objeto, mas sim o que ele representa enquanto construção de identidade.

COMENTÁRIO: A) **ERRADO** – Apesar da maior produção de alimentos não há uma política redistributiva de alimentos. B) **ERRADO** – Uma maior produção se traduz em maior utilização dos campos agrícolas, e consequentemente, maior desgaste dos solos. C) **ERRADO** – A maior produção não está ligada à infraestrutura de transporte, que no Brasil prejudica o escoamento do que é produzido pela fraca intermodalidade. D) **ERRADO** – Os grãos no Brasil são produzidos em grandes fazendas que atendem o mercado externo, o pequeno produtor além de pouco capital e baixa produção, não tem acesso aos principais mercados de alimentos. E) **CORRETO** – A maior disponibilidade de alimentos reduz o valor dos alimentos, o que também contribuiu para reduzir a inflação no país.

QUESTÃO 33

Safra 2016/17

As novas estimativas da Conab para a produção de grãos no Brasil

Em milhões de toneladas

Produto	2015/16	2016/17 (prev. Nov***)	2016/17 (prev. Dez)
Algodão*	1,289	1,436	1,414
Arroz	10,603	11,789	11,507
Feijão (total)	2,515	3,074	3,107
Milho (total)	66,571	83,882	83,818
Soja	95,435	102,555	102,447
Trigo**	6,697	6,301	6,697
Outros	3,511	3,973	4,089
Total	**186,621**	**213,010**	**213,079**

Fonte: Conab.* Algodão em pluma. ** Como ainda não há estimativas para o plantio na safra 2016/17, que acontecerá em meados de 2017, a Conab ainda reporta a previsão para 2015/16. *** Médias entre os limites inferiores e superiores apresentados no mês

Disponível em http://www.asiacomentada.combr. Acesso em 18 set. 2018.

A safra recorde de grãos no campo brasileiro permitiu um grande crescimento do setor e, no mercado interno, teve como impacto positivo a

A) eliminação do quadro de fome no país.
B) degradação zero dos solos no campo brasileiro.
C) melhoria do setor de transporte de grãos nas regiões produtoras.
D) produção equitativa entre o pequeno e grande produtor no país.
E) maior disponibilidade de alimentos e consequente redução dos preços.

QUESTÃO 34

TEXTO I

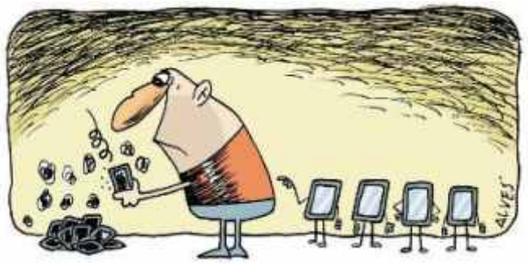

Disponível em https://cdn.mesalva.comuploads. Acesso em 18 set. 2018.

TEXTO II

Quando um produto é lançado no mercado se torna inutilizável emumperíodo de tempo relativamente curto de forma proposital, ou sej a, quando empresas lançammercadorias para que sej amrapidamente descartadas e estimulamo consumidor a comprar novamente, esse fenômeno é comumente associado ao processo de globalização, entretanto, o seu início pode estar vinculado à Grande Depressão de 1929. Durante a profunda crise econômica que marcou esse período, diante de ummercado consumidor impotente, observou-se que havia muitos produtos industrializados emestoque e que não eramcomercializados, diminuindo o lucro das empresas, aumentando o desemprego e, consequentemente, reduzindo o consumo e aumentando a crise.

Disponível em: https://brasilescola.uol.com.br/geografia/obsolescencia-programada.htm Acesso em 18 set. 2018.

Umimpacto negativo, de cunho social, econômico ou ambiental dessa tecnologia é a

A) obsolescênca programada.
B) forte poluição atmosférica.
C) extinção dos crimes cibernéticos.
D) aproximação de povos desconhecidos.
E) possibilidade de manifestações sociais.

QUESTÃO 35

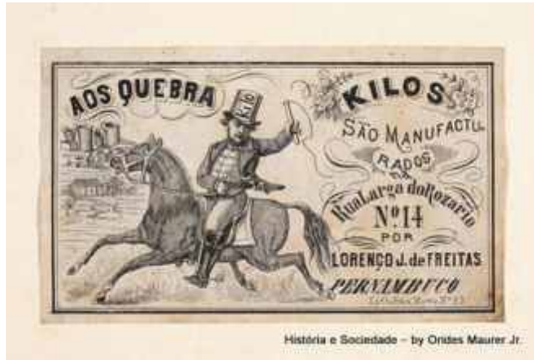

História e Sociedade – by Ordes Maurer Jr.

Disponível em https://www.algosobre.combr/historia/segundo-reinado-e-manifestacoes-culturais.html. Acesso em 22 ago. 2018.

Nas décadas finais do período imperial, diversas revoltas ocorreramcomo demonstrações da insatisfação popular emrelação à situação de miséria e abandono pelas quais passava a maior parte da população brasileira. Em 1874, na Paraíba, coma posterior expansão para Pernambuco, Alagoas e Rio Grande do Norte, eclodiu um movimento conhecido como "Quebra-Quilos", motivado pelo

A) novo sistema de pesos e medidas implantado no Brasil.
B) recrutamento militar obrigatório de j ovens para a Guerra do Paraguai.
C) descontentamento político dos coronéis nordestinos contra D. Pedro II.
D) monopólio comercial exercido por companhias de comércio estrangeiras.
E) direito de liberdade de comércio para vendedores ambulantes nas praças e feiras.

COMENTÁRIO: A) **CORRETA** – A obsolescência programada gerada impactos, no caso do social retrata a demanda pelo consumo agressivo e acaba por gerar uma segregação do acesso à novas tecnologias. No tocante ambiental tem o prejuízo do lixo eletrônico. B) **ERRADO** – O impacto ambiental relacionado seria a grande produção de resíduos eletrônicos. C) **ERRADO** – Os smartphones determinaram o maior uso das redes sociais pelas pessoas, ou seja, os usuários ficam mais expostos à ação de hackers. D) **ERRADO** – A aproximação de povos de todo o mundo é um impacot positivo do uso dos smartphones combinados às redes sociais. E) **ERRADO** – Assim como na alternativa D, a aproximação e possibilidade de movimentação social por meio de revoluções, por exemplo, é um impacto positivo dessas novas tecnologias.

COMENTÁRIO: Trata-se de uma questão conteudista, mas que permite inferências a partir das informações contidas no texto. Por tratar de revoltas de caráter popular, descarta-se a possibilidade da Revolta de Quebra-Quilos ser uma insatisfação política dos coronéis da região. Em relação ao recrutamento militar obrigatório, ressalta-se que no período da revolta, a Guerra do Paraguai já havia terminado. Quebra-Quilos foi uma manifestação contra a introdução de um novo sistema de pesos e medidas no Brasil, provocando desconfianças na população que achava estar sendo enganada pelo novo sistema. Estabelecimentos comerciais foram invadidos e os "pesos" utilizados nas balanças foram arremessados nos rios próximos.

QUESTÃO 36

Tanto a falta como o excesso de exercício destroem a força; e, da mesma forma, o alimento ou a bebida que ultrapassem determinados limites, tanto para mais como para menos, destroem a saúde ao passo que, sendo tomados nas devidas proporções, a produzem, aumentam e preservam O mesmo acontece com a temperança, a coragem e as outras virtudes, pois o homem que a tudo teme e de tudo foge, não fazendo frente a nada, torna-se um covarde, e o homem que não teme absolutamente nada, mas vai ao encontro de todos os perigos, torna-se temerário; e, analogamente, o que se entrega a todos os prazeres e não se abstém de nenhum torna-se intemperante, enquanto o que evita todos os prazeres, como fazem os rústicos, se torna de certo modo insensível. A temperança e a coragem, pois, são destruídas pelo excesso e pela falta, e preservadas pela mediania.

ARISTÓTELES. **Éti ca a Ni cômaco, Li vro.I**São Paulo: Edipro, 2015.

Aristóteles considerou que, para ser feliz, o ser humano deve agir e viver de acordo com sua essência, isto é, de acordo com a sua racionalidade. Orientando seus atos, a razão o conduzirá à prática da virtude. Para Aristóteles, a virtude consiste

A) na prática de atividades físicas, a fim de alcançar a excelência da saúde corporal, sendo dele o pensamento "corpo são, mente sã".
B) na justa medida entre o excesso e a falta de um atributo ou ação, visto que a razão humana deve ser capaz refletir sobre si e buscar o equilíbrio.
C) na coragem, pois seu contrário, a covardia, é sinal de fraqueza, ou seja, a maior das virtudes encontra-se justamente no enfrentamento de tudo e todos.
D) nos prazeres da vida, afinal se vive apenas uma vez e se deve viver ao máximo tudo o que puder, ressaltando a concepção hedonista da filosofia aristotélica.
E) no exercício da filosofia, especificamente na lógica, que é capaz de organizar os pensamentos e a razão na busca das ações virtuosas através do correto uso do raciocínio.

COMENTÁRIO: A ética aristotélica é também conhecida como a "ética do meio-termo", pois o filósofo considerou que tanto o excesso quanto a falta em qualquer ação são como vícios e o equilíbrio e a justa medida das coisas são a verdadeira virtude.

QUESTÃO 37

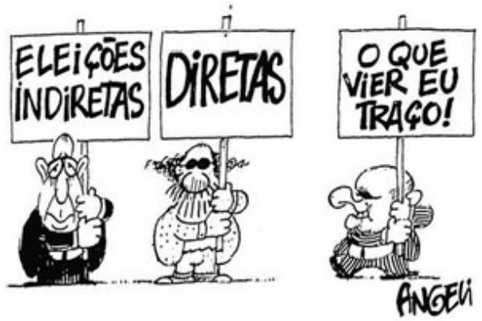

Disponível em https://www1.folha.uol.combr/especial/2014/30anosdasdiretasj a. Acesso em 22 set. 2018.

A charge faz uma alusão ao momento de redemocratização ocorrido nos anos finais do governo do general João Batista Figueiredo (1979/1985) e que contou com grandes manifestações e comícios conhecidos com "Diretas Já". Percebe-se também a atuação do político Tancredo Neves, que despontava como virtual próximo presidente do Brasil.

Durante esse processo de abertura política do país, a sucessão presidencial

A) visava revogar definitivamente o Ato Institucional de nº 03.
B) foi pautada pela implantação do bipartidarismo entre PDS e PMDB.
C) mobilizou amplos setores da sociedade contra a Emenda Dante de Oliveira.
D) seguiu os propósitos militares de ser uma abertura lenta, gradual e segura.
E) ocorreu de forma indireta com a vitória do candidato a presidente José Sarney.

COMENTÁRIO: O processo de redemocratização do Brasil ocorreu de forma lenta, gradual e segura, pois os governos militares desejavam a todo custo impedir a chegada ao poder de algum político considerado mais radical, da oposição ou de esquerda. Nesse período não foi implantado o bipartidarismo, mas sim a volta ao pluripartidarismo. A Emenda Dante de Oliveira era o projeto que desejava a volta às eleições diretas para presidente e por isso contou com o apoio da sociedade. Lembrando também que o candidato a presidente, vitorioso no colégio eleitoral, foi Tancredo Neves, Sarney era seu candidato a vice.

QUESTÃO 38

Um dia, ao entardecer, uma claridade estranha veio invadindo a loja, varrendo em brilhos dourados a poeira assentada no assoalho. Era Luíza, resplandescente. (…) Ela se encaminhou para nós, a passos majestosos. Parecia segura do nosso amor. Em silêncio, deixou a blusa escorrer pelo ombro esquerdo. Havia um buraco de bala, cicatrizado. Deixou a roupa de cambraia descair em dobras a seus pés. Na coxa esquerda, um corte feito por lâmina aguda e longa, também cicatrizando em repuxos roxos, enfarruscando o brilho azul da pele. (…).

– Fomos traídos, disse, finalmente. Disseram que a derrota de Portugal seria o fim da escravidão, que a libertação da Bahia seria a libertação dos negros. (…) os brancos brasileiros brincaram conosco. Mas vão pagar caro. Não somos mais africanos. E este Brasil é mais nosso do que deles.

RISÉRIO, A. **Que você é esse?** Rio de Janeiro: Record, 2016. p. 182.

Em termos históricos, a narrativa presente no fragmento apresentado

A) descreve as diferentes formas de resistência africana nos latifúndios do Brasil colonial.
B) revela a conscientização dos escravos de sua situação de marginalidade no momento mais intenso da causa abolicionista.
C) sugere o princípio de uma nacionalidade forjada na guerra contra brasileiros e portugueses na Insurreição Pernambucana.
D) demonstra a situação de marginalidade e de decepção dos escravos após sua efetiva e crucial participação da Guerra do Paraguai.
E) contradiz a visão da Independência do Brasil como um movimento pacífico e articulado a partir da ação exclusiva das elites agrárias.

COMENTÁRIO: A leitura do fragmento permite identificar a decepção de uma personagem negra com a emancipação do país. Revela também a participação efetiva dessa personagem nas lutas pela independência, o que contradiz a versão de uma emancipação articulada e empreendida apenas pelas elites coloniais em aliança com D. Pedro.

QUESTÃO 39

O tema [do patriarcalismo] reaparece nas distinções sociais de Raízes do Brasil, em que a própria ideia de família (próxima, aliás, do termo famulus, que significa escravo, como Sérgio Buarque de Holanda faz questão de assinalar) entra amarrada à ideia de escravidão, bem como à noção de filhos e agregados submissos ao domínio dos patriarcas formando uma organização complexa em que prevalecem, sobretudo, as relações de afetividade.

O seu contraponto já vem delineado nas análises da primeira fase dos anos 1920, quando o jovem Sérgio Buarque de Holanda aponta para o interesse que podem trazer as questões urbanas desvinculadas das classes dominantes e presentes, como ele mostra, nos romances ainda pouco conhecidos de alguns autores pelos quais se interessava, gente como Lima Barreto, como um Enéas Ferraz, como um Oswald de Andrade – interessados todos ora na deformação paródica dos patriarcas que a modernidade arruinava, ora no tratamento direto dos desequilíbrios sociais mais agudos, visíveis, por exemplo, na vida dos subúrbios e nos desvãos que as cidades incorporam.

PRADO, A.A. **Raízes do Brasil e o modernismo**. In: CÂNDIDO, Antônio (org.) et alii: Sérgio Buarque de Holanda e o Brasil. São Paulo: Editora Fundação Perseu Abramo, 1998. p. 75.

A mudança do foco nas análises de Sérgio Buarque de Holanda, a partir dos anos 1920, tal como descrita no fragmento apresentado, justifica-se, em termos concretos, por fenômenos como

A) a resistência operária e campesina.
B) o coronelismo e o domínio oligárquico.
C) a politização dos movimentos sociais e as revoltas rurais.
D) a industrialização acelerada e a complexidade social urbana.
E) a imigração estrangeira e os movimentos de contestação à República.

COMENTÁRIO: O fragmento situa a visão de Sérgio Buarque de Holanda sobre o Brasil a partir das mudanças ocorridas nos anos 1920. Nesse período, como se sabe, o país passou por um expressivo processo de industrialização, decorrente do contexto e das consequências da II Guerra Mundial. O texto menciona, claramente, as transformações no meio urbano decorrentes desse contexto.

QUESTÃO 40

A temperatura entre as duas maiores economias do mundo subiu nos últimos dias, colocando China e Estados Unidos prestes a iniciar uma guerra comercial, que tem o potencial de abalar a atividade econômica global. O combate aos produtos "made in China" é uma bandeira de campanha do presidente dos EUA, Donald Trump. Desde março, ele começou a colocar em prática sua política 'America First' (América Primeiro, na tradução livre), que tem entre seus focos fortalecer a indústria americana em detrimento de produtos importados.

Entenda a 'guerra comercial' entre EUA e China. Disponível em https://g1.globo.com/economia/noticia. Acesso em 18 set. 2018.

A reportagem retrata a lógica comercial entre Estados Unidos e China, caracterizada atualmente

A) pela compra de empresas chinesas por empresas americanas para o futuro enfraquecimento do mercado chinês até o ano de 2025.
B) pela tendência do isolamento chinês no mercado globalizado e aproximação dos mercados americanos, europeu e sudeste asiático.
C) pelo isolamento comercial da China no cenário internacional com fortes práticas protecionistas, se tornando finalmente a maior potência mundial.
D) por medidas comerciais contra a China, sobretaxando produtos chineses, na tentativa de reduzir o déficit na balança comercial e reaquecimento da economia no nordeste do país.
E) pelas acusações dos chineses de roubo de propriedade intelectual por parte dos americanos, que provocará no curto prazo uma reviravolta da balança comercial entre os dois países.

COMENTÁRIO: A) **ERRADA:** empresas chinesas é que atualmente compram empresas americanas, na qual são acusadas por Trump de roubo de propriedade intelectual, seria o plano "made in china 2025". B) **ERRADA:** a tendência é do isolamento dos norte-americanos no cenário comercial internacional. C) **ERRADA:** o isolamento comercial caminha para ser americano, a China defende o comércio e as relações multilaterais. D) **CERTO:** o plano de Trump é reduzir o déficit, reativar a indústria americana, gerar mais empregos e enfraquecer o Dragão Asiático. E) **ERRADA:** a acusação se dá pelo governo Trump, e não pelos chineses.

COMENTÁRIO: A criação da Comissão Nacional da Verdade representa mais uma etapa do longo processo de acerto de contas desenvolvido pelo Estado brasileiro junto às vítimas da ditadura militar, às suas famílias e à sociedade. Pela redação da Lei n. 12.528/2011, a comissão tem como seu objetivo principal esclarecer os fatos e as circunstâncias dos casos de graves violações de direitos humanos ocorridos no período fixado no art. 8º do Ato das Disposições Constitucionais Transitórias (ou seja, de 18 de setembro de 1946 a 05 de outubro de 1988), o que se acredita irá garantir a efetividade do direito à memória e à verdade histórica e promoverá a reconciliação nacional.

QUESTÃO 41

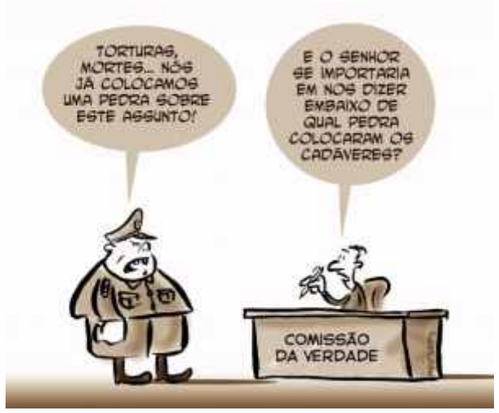

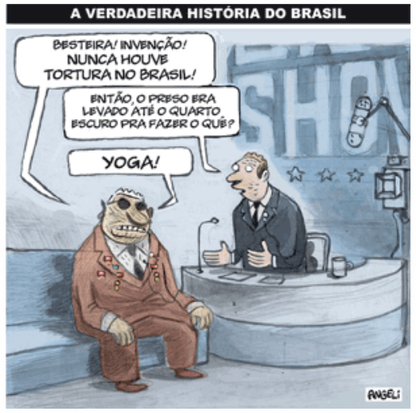

As duas charges destacam um tema específico da história brasileira no século XX. Observe-as com atenção.

Comissão da Verdade. Disponível emhttp://torturanuncamaispr.wordpress.com Acesso em 24 set. 2018.

A chamada Comissão da Verdade pretendia, dentre seus obj etivos,

A) anular a Lei da Anistia, resgatando inquéritos sobre os crimes ocorridos no Brasil durante o Regime Militar.
B) resgatar a memória sobre atentados contra a liberdade, a dignidade e a integridade física de cidadãos durante os governos militares brasileiros.
C) investigar e punir os responsáveis pelos crimes de tortura e mortes ocorridos durante o regime militar no Brasil.
D) reivindicar indenizações e políticas de compensação às vítimas ou famílias das vítimas do regime militar.
E) alertar sobre os riscos de uminminente retorno de governos ditatoriais, destacando as violências praticadas nesse tipo de governo.

COMENTÁRIO: Oswald de Andrade foi um dos mais expressivos representantes do modernismo brasileiro. Num diálogo com os conhecimentos sobre a literatura brasileira, o aluno será capaz de recordar as características do *antropofagismo*, movimento cultural que propunha justamente a representação de uma nacionalidade brasileira como síntese entre a cultura erudita e a cultura popular, destacando os traços mais marcantes das características brasileiras, dentre elas a miscigenação.

QUESTÃO 42

A umbanda nasceu naquele que pode ser definido o *momento naci onal-moderni sta* da história brasileira. A chegada da década de 1920, sob o signo da celebração do primeiro centenário da independência nacional, fez a maré político-cultural se agitar comforça e brilho no país, no sentido da promoção de um *redescobri mento do Brasi* e das coisas brasileiras e de nossa atualização histórica como nação. Foi esta a época do movimento tenentista e do Modernismo de 1922. Tanto no plano político quanto no estético-intelectual, a preocupação como Brasil veio então para primeiro plano. Oswald de Andrade, no hoj e célebre 'Manifesto da Poesia Pau-Brasil' (1924), escrevia: 'A poesia existe nos fatos. Os casebres de açafrão e de ocre nos verdes da Favela, sob o azul cabralino, são fatos estéticos. O carnaval do Rio é o acontecimento religioso da raça. Wagner submerge ante os cordões de Botafogo. Bárbaro e nosso. A formação étnica rica […] Contra o gabinetismo, a prática culta da vida […] Temos a base dupla e presente – a floresta e a escola'.

RISÉRIO, A. **A utopi a brasi lei ra e os movi mentos negros**. ed. São Paulo: Editora 34, 2012. p. 58.

Ao destacar uma "formação étnica rica", que deve ser entendida a partir das bases da "floresta" e da "escola", Oswald de Andrade propõe

A) a consagração da miscigenação brasileira a partir de uma síntese entre cultura erudita e cultura popular.
B) o abandono da erudição acadêmica emfavor de uma linguagemverdadeiramente popular e genuinamente nacional.
C) a releitura da cultura nacional, tendo por base uma linguagemde erudição universal.
D) a consolidação de umacademicismo genuinamente nacional, que valorizasse a cultura popular.
E) a fusão das linguagens erudita e popular na construção de uma visão renovada sobre a realidade social dos morros e favelas do Rio de Janeiro.

QUESTÃO 43

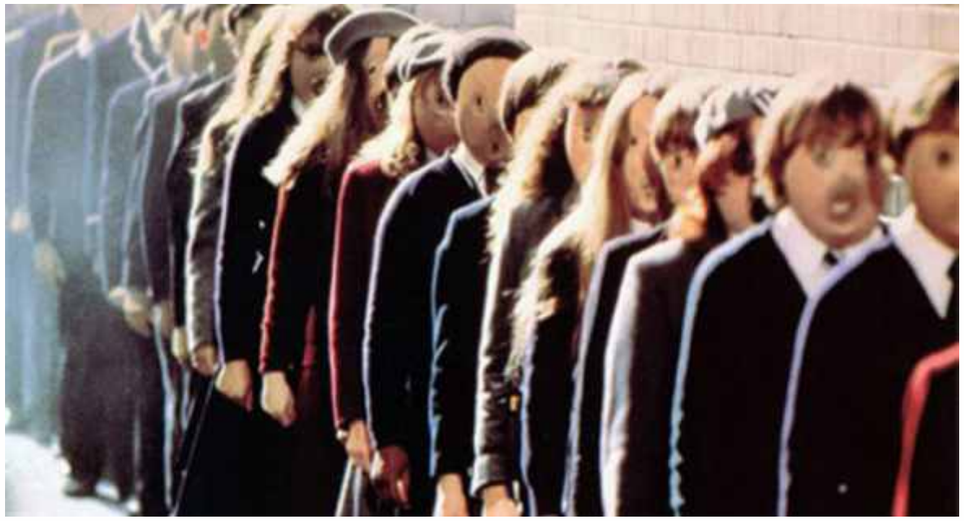

We don't need no education (Nós não precisamos de educação alguma)
We don't need no thought control (Nós não precisamos que controlem nossas mentes)
No dark sarcasm in the classroom (Nada de sarcasmo sombrio na sala de aula)
Teachers leave them kids alone (Professores deixem as crianças em paz)
Hey! Teacher! Leave them kids alone! (Hey, professor deixe as crianças em paz)
All in all it's just another brick in the wall (Enfim, é somente outro tijolo na parede)
All in all you're just another brick in the wall (Enfim, você é somente outro tijolo na parede)

Disponível em https://vagalume.com.br. Acesso em 24 set. 2018.

O excerto faz parte da música "*Another Brick In The Wall (Outro tijolo na parede)*" da banda de rock *Pink Floyd*. Ao comparar-se o texto com a obra de Michel Foucault que trata dos dispositivos sociais de controle, infere-se que

A) o vocalista do Pink Floyd, Roger Waters, compôs a letra para apresentar de forma mais lúdica a teoria existencialista do filósofo francês.
B) ao afirmar que "enfim, você é somente outro tijolo na parede", o autor critica a subjetividade e o isolamento dos indivíduos na sociedade contemporânea.
C) o "controle de mentes", expresso na letra da canção, remete à teoria de Freud sobre o "inconsciente" que teria influenciado Foucault em seu pensamento sobre a sociedade.
D) a filosofia explicitada na letra realça a teoria sobre a loucura, resultado dos processos educativos disciplinares presentes na obra "História da Loucura na Idade Clássica", (1961).
E) a letra faz uma crítica à escola como exemplo de instituição social que se utiliza de dispositivos disciplinares, o que corrobora com a obra "Vigiar e Punir" (1975) do filósofo francês.

COMENTÁRIO: A crítica apresentada na letra sobre a questão disciplinar nas escolas é totalmente compatível à de Foucault na obra "Vigiar e Punir", onde o filósofo francês analisa os dispositivos utilizados pela "sociedade disciplinar" a fim de manter o controle dos indivíduos a partir da chamada "sociedade moderna".

QUESTÃO 44

CONSTITUIÇÃO DA REPÚBLICA FEDERATIVA DO BRASIL

TÍTULO I
DOS PRINCÍPIOS FUNDAMENTAIS

Art. 1º A República Federativa do Brasil, formada pela união indissolúvel dos Estados e Municípios e do Distrito Federal, constitui-se em Estado Democrático de Direito e tem como fundamentos:
I. a soberania;
II. a cidadania;
III. a dignidade da pessoa humana;
IV. os valores sociais do trabalho e da livre iniciativa;
V. o pluralismo político.

Parágrafo úni co. Todo o poder emana do povo, que o exerce por meio de representantes eleitos ou diretamen - te, nos termos desta Constituição.

Art. 2º São Poderes da União, independentes e harmôni - cos entre si, o Legislativo, o Executivo e o Judiciário.

Art. 3º Constituem obj etivos fundamentais da República Federativa do Brasil:
I. construir uma sociedade livre, j usta e solidária;
II. garantir o desenvolvimento nacional;
III. erradicar a pobreza e a marginalização e reduzir as desigualdades sociais e regionais;
IV. promover o bem de todos, sem preconceitos de ori - gem, raça, sexo, cor, idade e quaisquer outras formas de discriminação.

Disponível em http://www.planalto.gov.br/ccivil_03/Constituicao/Constituicao.htm
Acesso em: 25 jul. 2018

Sobre os princípios fundamentais apresentados na Cons - tituição brasileira, promulgada em 1988, infere-se que

A) houve uma ruptura no tocante às conquistas sociais garantidas na Constituição de 1934.
B) a sociedade repudiou constitucionalmente os crimes de tortura praticados nos anos 1970.
C) a discriminação racial passou a ser entendida como crime prescritível e inafiançável.
D) o voto passou a ser direto para os cargos eletivos dos poderes Executivo, Legislativo e Judiciário.
E) a liberdade religiosa foi assegurada com a implanta - ção do estado laico, rompendo com o padroado da Constituição de 1967.

COMENTÁRIO: Questão que exige um conhecimento sobre as características de algumas constituições anteriores do Brasil. O equívoco da alternativa A encontra-se na ideia de ruptura em relação às conquistas sociais da Constituição de 1934, pois as leis trabalhistas foram mantidas e até mesmo ampliadas. O crime de prática de racismo é imprescritível e não há eleições diretas para cargos eletivos do poder Judiciário. O estado laico foi implantado na constituição republicana de 1891 e o padroado foi extinto nessa mesma constituição, e não em 1967. Por fim, ao defender o princípio da dignidade humana, faz-se uma referência aos crimes de tortura cometidos no período ditatorial no Brasil (1964/1985).

QUESTÃO 45

Os conflitos entre Israel e Palestina nasceram em tempos remotos, pois se enraízam nos ancestrais con - frontos entre árabes e israelenses. Mas os embates entre estes povos, que detêm a mesma origem étnica, recru - desceram no final do século XIX, quando o povo de Is- rael, cansado do exílio, passou a expressar o desej o de retornar para sua antiga pátria, então habitada em grande parte pelos palestinos, embora sob o domínio dos oto - manos. O ideal j udaico de retorno á terra natal de seus antepassados é conhecido como Sionismo, vigente des - de 1897, estimulado pela Declaração de Balfour, iniciativa britânica, que dá aos povos de Israel aquilo que até então eles não tinham, direitos políticos próprios de um povo. Neste momento, vários colonos j udeus começaram par - tir na direção da terra prometida.

Disponível em: https://www.infoescola.com/historia/conflito-entre-israel-e-palestina.
Acesso em 18 set. 2018.

No texto, descreve-se um dos grandes desafios na região da Palestina e de Israel, que seria

A) um acordo definitivo de paz entre judeus e árabes.
B) a melhoria da qualidade de vida da população ribeiri - nha do Jordão.
C) o aumento da produção de petróleo em áreas contro - ladas por j udeus.
D) o aprofundamento das diferenças econômicas entre os xiitas e sunitas.
E) a manutenção de uma aliança militar entre palestinos e americanos, contestado por j udeus.

COMENTÁRIO: A) **CERTO:** um acordo definitivo de paz entre judeus e árabes, por muitas vezes foi projetado por acordos e nunca assegurados pelas partes. B) **ERRADA:** a dificuldade está na convivência pacífica entre os povos, independentes do local dos países. C) **ERRADA:** a temática não envolve petróleo, e sim as diferenças entre os povos e sua luta por território. D) **ERRADA:** os povos em questão são os judeus e árabes. E) **ERRADA:** a aproximação é entre americanos e judeus.

CIÊNCIAS DA NATUREZA E SUAS TECNOLOGIAS

Questões de 46 a 60.

QUESTÃO 46

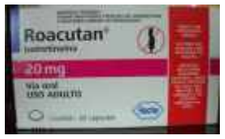

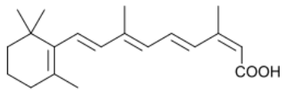

Roacutan® (**Isotreti noína**) é um remédio que tem otimos efeitos para eliminar completamente a acne, até mesmo a acne grave, melhorando muito a saúde da pele e a aparência da pessoa. No entanto os principais efeitos colaterais incluem anemia, irritação do olho, olhos secos, coceira na pele, ressecamento dos lábios, dores musculares, dores de cabeça, presença de sangue na urina e dor nas articulações. Este medicamento pode causar aborto ou má formação fetal.

Disponível em www.tuasaude.com/roacutan. Acesso em 08 set.2018.

Considerando a fórmula do Roacutan®, compreende-se que

A) o composto é considerado um hidrocarboneto.
B) apresenta uma cadeia carbônica ramificada e saturada.
C) está presente em sua estrutura a função orgânica ácido carboxílico.
D) os efeitos colaterais são irrelevantes, desta forma pode ser administrado sem prescrição médica.
E) em função da parte cíclica da estrutura, o composto é considerado aromático.

QUESTÃO 47

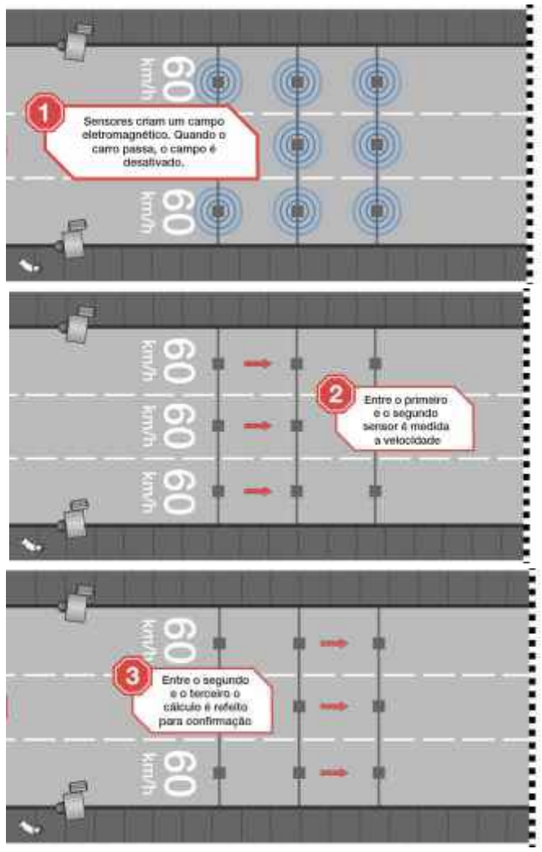

Presente na maioria das grandes cidades, os radares eletrônicos são ao mesmo tempo um suporte para a segurança dos motoristas e um incômodo para os usuários do sistema viário. Isso acontece porque há muitos que julgam os radares como "caça-níqueis", mas a verdade é que, em locais que há a presença desses redutores de velocidade, o índice de acidentes pode cair muito.

Segundo a assessoria de imprensa da Urbs (Urbanização de Curitiba), comparando os anos de 1999 (quando os radares começaram a ser utilizados) e 2009, o nível de acidentes caiu 42% e o de atropelamentos caiu 65%, nas áreas fiscalizadas. É importante dizer que, nesse mesmo período, a frota da cidade cresceu quase 70%.

Disponível em: http://radaresemguarulhos.blogspot.com/2013/05/saiba-como-funcionam-os--radares.html. Acesso em: 17 set. 2018.

Observe o infográfico que mostra o funcionamento de um fotossensor:

Um carro trafega em uma via fiscalizada por radar, cuja velocidade máxima é de 60 km/h e os sensores, que estão separados por uma distância de 1,00 m, registram os instantes em que um veículo passa por eles de acordo com a tabela a seguir:

Instante de passagem pelo 1º sensor	Instante de passagem pelo 2º sensor	Instante de passagem pelo 3º sensor
0,000 s	0,040 s	0,080 s

Analisando-se a tabela e o infográfico, conclui-se que este carro

A) não deve ser multado, pois sua velocidade média foi de apenas 25 km/h.
B) não deve ser multado, pois sua velocidade média foi de apenas 54 km/h.
C) deverá ser multado, pois sua velocidade média foi de 90 km/h entre o primeiro e o terceiro sensor.
D) deverá ser multado, pois houve uma velocidade média de 54 km/h entre o primeiro e o segundo sensor, mas entre o segundo e o terceiro ocorreu uma velocidade de 90 km/h, gerando a velocidade média de 72 km/h.
E) deverá ser multado, pois ocorreu uma velocidade média de 25km/h entre o primeiro e o segundo sensor, no entanto, entre o segundo e o terceiro foi de 90 km/h, o que fez com que sua velocidade média fosse de 72 km/h.

COMENTÁRIO: A) **(F)** o composto não é um hidrocarboneto, pois apresenta oxigênio em sua estrutura. B) **(F)** a cadeia carbônica é ramificada, porém é insaturada. C) **(V)** a única função orgânica presente é ácido carboxílico. D) **(F)** os efeitos colaterais são relevantes e não é aconselhado a automedicação. E) **(F)** o composto não apresenta ciclo aromático.

COMENTÁRIO: Observando-se na tabela que o intervalo de tempo entre o primeiro e o segundo sensor é igual ao intervalo de tempo entre o segundo e o terceiro sensor, concluímos que a velocidade do carro é constante. Calculando a velocidade encontramos:

$$v = \frac{\Delta S}{\Delta t} \Rightarrow v = \frac{2{,}0m}{0{,}080s} \Rightarrow v = 25\ m/s \Rightarrow v = 25 \times 3{,}6\ km/h = 90km/h$$

QUESTÃO 48

Á arvore "Nim" é uma espécie exótica, originária do sul da Ásia. A planta foi introduzida no Brasil na década de 1980, com o intuito de trabalhar como um pesticida "natural" em lavouras, mas se tornou uma planta com alto poder de toxicidade para a biodiversidade das Caatingas. Um dos principais problemas causados pelo Nimé o efeito de seu principal princípio ativo: a Azadiractina. É uma substância comprovadamente inseticida. Possui ainda efeitos sobre a reprodução de insetos nativos, inibindo sua a reprodução. Particularmente, as abelhas nativas, que são de extrema importância na polinização das flores da Caatinga.

Disponível em http://ricardobanana.com.br/o-nim-indiano-um-problema-para-a-caatinga/. Acesso em 30 set. 2018.

Essa relação ecológica existente entre a planta Nime as abelhas da caatinga é denominada de

A) Sinfilia.
B) Parasitismo.
C) Amensalismo.
D) Comensalismo.
E) Protocooperação.

COMENTÁRIO: Amensalismo é a relação ecológica que ocorre quando um organismo libera substâncias tóxicas que inibem o crescimento ou a reprodução de outros organismos. Também chamada de Antibiose, é caracterizada como uma interespecífica (entre espécies diferentes) desarmônica. Nessa relação ecológica, existem duas espécies envolvidas: a espécie que libera a substância tóxica, chamada de inibidora e a espécie prejudicada, chamada de amensal.

QUESTÃO 49

O Quinino é um medicamento utilizado no tratamento da malária devido ao seu princípio ativo, a quinina, que aj uda a combater o vírus da doença. O Quinino está contraindicado para grávidas, assim como para pacientes com asma, inflamação no nervo ótico, anemia, doença sanguínea, doença neuromuscular, hipoglicemia e zumbido nos ouvidos.

Disponível em www.tuasaude.com/quinino/ Acesso em 08 set. 2018.

(DADOS: Massa molecular: C=12 g/mol; H=1 g/mol; N=14 g/mol; O=16g/mol)

A fórmula molecular do quinino é: $C_{20}H_{24}N_2O_2$. Assim, conclui-se que a porcentagem, em massa, de carbono existente neste composto equivale a

A) 7,4%.
B) 74%.
C) 78%.
D) 8,6%.
E) 86%.

COMENTÁRIO: $C_{20}H_{24}N_2O_2$

C = 12 . 20 = 240
H = 1 . 24 = 24
N = 14 . 2 = 28
O = 16 . 2 = 32

324g/mol

PARA O CARBONO:
324g----------100%
240g---------- X

$X = \frac{240 \cdot 100}{324}$

X = 74%

QUESTÃO 50

Em uma avenida, onde a velocidade máxima permitida é de 60 km/h, houve um acidente no qual um carro de 1500 kg colidiu com outro de 1000 kg que estava inicialmente parado e, após a colisão inelástica, ambos deixaram um rastro de 9,0 m do chão. O coeficiente de atrito cinético entre os pneus dos carros e o asfalto é de 0,80. O motorista que colidiu afirmou que estava respeitando o limite de velocidade.

Analisando os dados do acidente, o perito concluiu que o motorista

A) estava falando a verdade, pois a velocidade de seu carro antes da colisão era de 20 km/h.
B) estava falando a verdade, pois a velocidade de seu carro antes da colisão era de 54 km/h.
C) não estava falando a verdade, pois a velocidade de seu carro antes da colisão era de 64 km/h.
D) não estava falando a verdade, pois a velocidade de seu carro antes da colisão era de 72 km/h.
E) não estava falando a verdade, pois a velocidade de seu carro antes da colisão era de 80 km/h.

COMENTÁRIO: Quando um corpo desliza sobre uma superfície, a **força resultante** sobre ele é a **força de atrito**, portanto,

$F_R = ma$
$f_{at} = ma$
$\mu mg = ma$
$a = \mu g$

Pela **equação de Torricelli**, conclui-se que a velocidade dos dois carros imediatamente após a colisão era:

$V^2 = V_0^2 + 2ad$
$0 = V_0^2 - 2\mu gd$
$V_0^2 = 2 \cdot 0{,}8 \cdot 10 \cdot 9$
$V_0 = 12\ m/s$

Pelo **princípio da conservação** da quantidade de movimento:

$Q_{Antes} = Q_{Depois}$
$1500v = (1500 + 1000) \times 12$
$v = 20\ m/s = 72\ km/h$

QUESTÃO 51

Um processo bastante conhecido para amadurecer bananas verdes rapidamente é colocá-las embrulhadas em um jornal ou dentro de uma sacola. Além disso, se colocarmos frutas maduras perto de frutas verdes, essas últimas amadurecerão mais rápido. Esse fenômeno é ainda mais intensificado se o dia estiver bem quente.

Disponível em: https://escolakids.uol.com.br/como-as-frutas-ficam-maduras.htm. Acesso em: 01 out. 2018.

Nessas situações, ocorre um aumento na concentração do fitormônio

A) auxina.
B) etileno.
C) citocinina.
D) giberelina.
E) ácido abscísico.

COMENTÁRIO: O fitormônio etileno desencadeia a produção de algumas enzimas que provocam reações de amadurecimento das frutas, como é o caso da reação conhecida como hidrólise do amido. Nessa reação, o amido que está dentro do fruto verde tem a sua molécula "quebrada", produzindo açúcares, por isso a fruta fica mais doce.

COMENTÁRIO: A inativação de drogas ocorre no interior do retículo endoplasmático liso, sendo que o uso gradual de certas drogas promove o acúmulo de enzimas inativadoras em seu interior, promovendo sua hipertrofia.

COMENTÁRIO: Nas estações de tratamento de água (**ETA**), são utilizados os seguintes processos com a finalidade de purificar a água para o consumo humano: **filtração grosseira, coagulação, floculação, decantação, filtração, desinfecção, fluoretação e correção de ph**, portanto a **DESTILAÇÃO** não é utilizada nas ETAs, podendo ser descartada.

QUESTÃO 52

Novas drogas causam alucinações, canibalismo e podem levar à morte

Debaixo de um viaduto, em plena luz do dia, um homem se aproxima de um morador de rua idoso que cochila depois do almoço. Com movimentos rápidos, morde, mastiga e devora os olhos, bochecha, nariz e boca da vítima. Para evitar que a presa se defenda, o rapaz esmurra seu peito e lhe quebra uma costela.

O que parece ser o ataque de um canibal em um filme aconteceu de verdade em Miami (EUA), em 2012, e foi fruto da reação à ingestão do *cloud nine*, uma das drogas que vêm se popularizando no Brasil e preocupando médicos e familiares de jovens que ainda constituem a parcela mais expressiva de usuários em todo o mundo.

Disponível em: https://noticias.r7.com/saude/novas-drogas-causam-alucinacoes-canibalismo-e-podem-levar-a-morte-13052015. Acesso em: 01 out. 2018.

A substância *cloud nine*, ao ser absorvida pelas células dos seus usuários, será metabolizada no interior

A) das mitocôndrias, levando à liberação de ATP para o metabolismo.
B) dos lisossomos, liberando resíduos menos tóxicos para o organismo.
C) dos peroxissomos, presentes nos neurônios, promovendo a autólise dessas células.
D) do complexo golgiense, sendo posteriormente seus resíduos secretados para fora das células.
E) do retículo endoplasmático, promovendo sua hipertrofia com o uso gradual dessa substância.

QUESTÃO 53

A água é um bem precioso muito utilizado para o consumo humano. Além de suas aplicações no preparo de alimentos, higiene pessoal, lavagem de roupas e carros ou para lazer, a água é considerada um bem essencial, o que significa que não existe vida na sua ausência. Por este motivo, é essencial a conscientização de todos na redução do consumo excessivo deste bem, com simples atitudes como reduzir o tempo de banho, o desperdício ao escovar os dentes, lavar o carro com baldes, etc.

Disponível em http://educacao.globo.com/artigo/o-tratamento-da-agua.html. Acesso em 08 set. 2018.

Nas estações de tratamento de água (ETA), são utilizados vários processos com a finalidade de purificá-la a água para o consumo humano. Desta forma, qual dos procedimentos pode ser descartado em uma ETA?

A) filtração.
B) decantação.
C) coagulação.
D) destilação.
E) desinfecção.

QUESTÃO 54

A chuva ácida ocorre quando alguns óxidos se encontram na atmosfera e quando entram em contato como vapor de água formam substâncias ácidas. Esses óxidos são liberados primordialmente pela queima de combustível dos automóveis e das indústrias, entre outras reações de queima em menor escala. Um fato interessante é que o fenômeno da chuva ácida pode por vezes não ocorrer no local da poluição que a gerou, sendo difícil de ser rastreada.

Disponível em www.infoescola.com/quimica/chuva-acida/ Acesso em 08 set. 2018.

Dentre os contaminantes produzidos em uma região industrial, coletaram-se os óxidos SO_3, CO, Na_2O, CaO e H_2O_2. Nessa região, a chuva ácida pode ser acarretada pelo seguinte óxido:

A) SO_3
B) CO
C) Na_2O
D) CaO
E) H_2O_2

COMENTÁRIO: Dentre os óxidos apresentados o único que é capaz de contribuir para a formação da chuva ácida é o trióxido de enxofre (SO_3), que representa um óxido ácido. $\mathbf{SO_3 + H_2O \rightarrow H_2SO_4}$

QUESTÃO 55

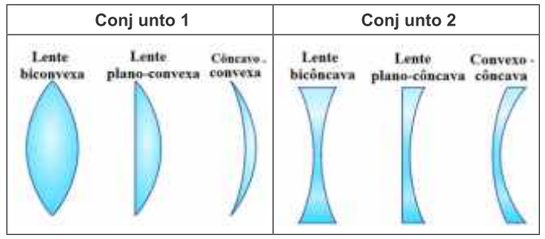

Durante a aula de Óptica, o professor apresentou uma tabela com dois conjuntos de lentes e explicou que cada conjunto corrigia um tipo de problema na visão.

Nesta aula, Carolina desafiou seu colega, Igor, a determinar qual era o problema de visão dela apenas analisando seus óculos. Quando Igor tirou os óculos da colega, percebeu que os dois olhos dela eram menores do que pareciam ser quando ela estava usando óculos. A partir disso, concluiu que Carolina tinha

A) miopia, e seus óculos continham qualquer uma das lentes do Conj unto 2.
B) presbiopia, e seus óculos continham qualquer uma das lentes do Conj unto 2.
C) hipermetropia, e seus óculos usavam qualquer uma das lentes do Conj unto 2.
D) astigmatismo, e seus óculos continham qualquer uma das lentes do Conj unto 1.
E) hipermetropia, e seus óculos continham qualquer uma das lentes do Conj unto 1.

COMENTÁRIO: Como os olhos de Carolina pareciam ser menores do que eram com os óculos, as lentes, portanto, deveriam formar uma imagem ampliada dos olhos dela. Sendo as imagens dos olhos dela ampliadas, conclui-se que as lentes eram convergentes, pois apenas estas produzem imagens maiores que os objetos. Quando o índice de refração das lentes é maior que o índice de refração do meio, as lentes de bordas mais finas que os centros são convergentes. O problema de visão corrigido pelas lentes convergentes e a Hipermetropia e qualquer uma das lentes do Conjunto 1 podem ser usadas para corrigi-la.

COMENTÁRIO: O valor total gasto com cada modelo depende do valor de cada lâmpada somado ao valor da energia gasta por ela. A energia elétrica, em kWh, consumida por cada lâmpada é dada pelo produto de sua potência, em kW, pelo intervalo de tempo de uso em horas.

E=Pot· Δt / Portanto a lâmpada incandescente consome por dia

E=0,06 kWh×8h = 0,48kWh / E a lâmpada de LED consome por dia

E=0,01 kWh×8h = 0,08kWh / Para saber o valor gasto com a energia elétrica basta multiplicar o valor do kWh pela energia consumida. Portanto a lâmpada incandescente tem um custo diário com energia elétrica de: E=0,48 kWh×R$ 0,50 /kWH = R$ 0,24

E a lâmpada de LED tem um custo diário com energia elétrica de:

E=0,08 kWh×R$ 0,50 /kWH = R$ 0,04

O custo total com cada modelo obedece à seguinte equação:
Custo Total = Valor da lâmpada + (Valor da energia elétrica gasta por dia ×nº de dias)

$C_I = 1{,}00+0{,}24n$
$C_L = 10{,}00+0{,}04n$

Igualando as duas equações teremos o dia em que elas terão o mesmo custo:

$C_I = C_L$
$1{,}00+0{,}24n = 10{,}00+0{,}04n$
$0{,}20\,n = 9{,}00$
$\mathbf{n = 45}$

COMENTÁRIO: No meio ambiente, geralmente, o oxigênio dissolvido vem da fotossíntese biótica aquática ou pela difusão desse gás, que está presente no ar, na superfície da água. A concentração do oxigênio dissolvido pode variar em razão da temperatura, sendo que sua solubilidade aumenta com a diminuição da temperatura. Portanto, as águas frias retêm mais oxigênio que as águas mais quentes.

QUESTÃO 56

Venda de lâmpadas incandescentes está proibida no Brasil

A partir desta quinta (30), está proibida a venda de lâmpadas incandescentes no Brasil. O Instituto Nacional de Metrologia, Qualidade e Tecnologia (Inmetro) começa a fiscalizar na sexta (1), por meio dos institutos de Pesos e Medidas (Ipem) estaduais, estabelecimentos comerciais que ainda tenham à disposição lâmpadas incandescentes compotência de 41 watts (W) até 60 W. Quem não atender à legislação poderá ser multado entre R$ 100 e R$ 1,5 milhão. A restrição tem o objetivo de minimizar o desperdício no consumo de energia elétrica. Uma lâmpada fluorescente compacta economiza 75% em comparação a uma lâmpada incandescente de luminosidade equivalente. Se a opção for por uma lâmpada de LED, essa economia sobe para 85%.

Disponível em https://www1.folha.uol.com.br/mercado. Acesso em 20 set. 2018.

Para demonstrar que a lâmpada de LED tem um menor custo total (valor da lâmpada + valor da energia elétrica), suponha que em uma cidade o valor de 1 KWh seja R$ 0,50 e uma lâmpada precise estar ligada 8h por dia. Considere que uma lâmpada incandescente de potência 60 W custe R$ 1,00 e que uma lâmpada de LED, de mesmo fluxo luminoso, tenha uma potência de 10 W e custe R$ 10,00. Após quantos dias de uso a lâmpada de LED será uma opção mais econômica do que a lâmpada incandescente?

A) 15 dias.
B) 25 dias.
C) 35 dias.
D) 45 dias.
E) 60 dias.

QUESTÃO 57

Altas temperaturas provocam morte de peixes no rio Poti em Teresina

As altas temperaturas alcançadas no Piauí durante o B-R-O-BRÓ, período que compreende os meses de setembro a dezembro, estão prejudicando até quem vive na água. O forte calor registrado nos últimos dias e a inexistência de chuvas provocaram o aquecimento do rio Poti e, diante da situação, a fauna aquática do curso de águas está morrendo.

Disponível em https://www.meionorte.com/noticias/altas-temperaturas-provocam-morte-de-peixes-no-rio-poti-em-teresina-280435. Acesso em: 01 out. 2018.

Essa morte dos peixes em relação ao período do B-R-O-BRÓ ocorre devido a(à)

A) redução da solubilidade do gás oxigênio na água.
B) um aumento da decomposição aeróbia e redução da DBO.
C) uma redução na taxa de micro-organismos decompositores.
D) uma acidificação da água promovida pelo aumento na concentração de gás carbônico.
E) redução do gás oxigênio promovida pela decomposição anaeróbia da matéria orgânica.

QUESTÃO 58

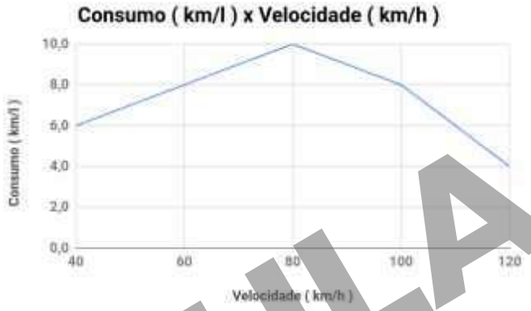

Pedro Felipe consultou o site da montadora de seu automóvel e encontrou o seguinte gráfico que relacionava a velocidade, em km/h, e o consumo, em km/l, do modelo do seu carro:

NULA

Sabendo que Pedro Felipe viaja semanalmente 1200 km de carro com uma velocidade média de 100 km/h, quanto ele economizaria se fizesse suas viagens com uma velocidade de 80 km/h, sendo que o litro de gasolina custa em média R$ 4,80 cerca de

A) R$ 30,00 por dia.
B) R$ 120,00 por mês.
C) R$ 684,00 por mês.
D) R$ 100,00 por semana.
E) R$ 240,00 por semana.

QUESTÃO 59

Em química e tecnologia, os plásticos são materiais orgânicos poliméricos sintéticos, de constituição macromolecular, facilmente transformável mediante o emprego de calor e pressão, e que serve de matéria prima para a fabricação dos mais variados objetos: sacolas, tubos e dutos, embalagens, fibras têxteis, e etc.

Disponível em www.pt.wikipedia.org. Acesso em 08 set. 2018.

O plástico, bastante usual no cotidiano, vem das resinas derivadas do petróleo e pertence ao grupo dos polímeros sintéticos. A respeito de suas propriedades, infere-se que,

A) para diminuir o volume de materiais plásticos nos aterros sanitários, dever-se-ia incentivar a sua queima nas residências.
B) do ponto de vista ambiental, todos os plásticos são biodegradáveis e, por esta razão, podem ser descartados em aterros sanitários comuns.
C) a poluição causada pelos polímeros poderia ser resolvida apenas com a reciclagem dos plásticos, contribuindo assim com a redução do lixo produzido.
D) ao serem descartados na natureza podem causar impactos ambientais, sendo assim, uma solução economicamente viável seria substituí-lo por madeira ou ferro.
E) o sucesso crescente no uso dos plásticos se deve à combinação de baixos custos de produção, ótima resistência e boa aparência, porém são de difícil biodegradação.

COMENTÁRIO: Se ele viaja 1200 km a 100 km/h o consumo do seu carro é de 8 km/l, portanto ele gasta 150 l de combustível semanalmente. Se ele passasse a viajar os 1200 km a 80 km por hora o carro só consumiria 10 km/l fazendo-o gastar 120 l. Então ao reduzir a velocidade de 100 km/h para 80 km/h ele estaria economizando 30 l por semana. Como cada mês tem 4,5 semanas ele economizaria 135 litros por mês a um custo de R$ 4,80 **totalizando uma economia de R$ 648 mensalmente**.

COMENTÁRIO: A) **(F)** para minimizar este impacto ambiental a queima dos plásticos nas residências, não é a melhor solução, tendo em vista que iria liberar gases tóxicos para o meio ambiente. B) **(F)** nem todos os plásticos são biodegradáveis, por esta razão o ideal seria promover a reciclagem desses materiais. C) **(F)** a poluição causada pelos polímeros poderia ser resolvida não apenas com a reciclagem, mas também com a redução do consumo, reutilização, o emprego de polímeros biodegradáveis e principalmente em repensar nossas ações em relação ao descarte inadequado destes materiais. D) **(F)** O plástico é um dos produtos mais utilizados na sociedade atual e no seu descarte pode causar impactos ambientais. Desta forma, uma solução economicamente viável seria substituí-lo por polímeros biodegradáveis, além de incentivar a coleta seletiva e a reciclagem destes materiais. E) **(V)** O sucesso crescente no uso dos plásticos se deve à combinação de baixos custos de produção, ótima resistência e boa aparência. O maior problema é o prejuízo que podem causar ao meio ambiente em longo prazo, uma vez que podem permanecer milhões de anos sob condições adversas sem se degradar.

QUESTÃO 60

A cruel caça aos albi nos em Áfri ca

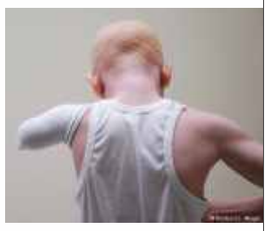

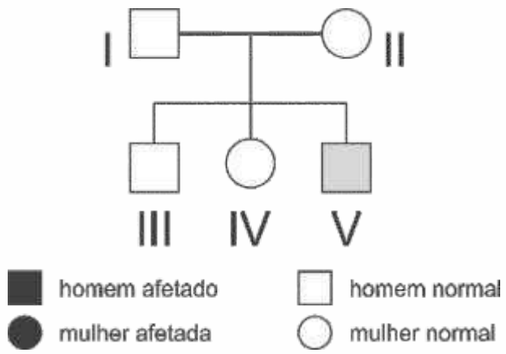

Os albinos chamam imediatamente a atenção em África: pele branca e olhos de aparência avermelhada. O albinismo é um distúrbio hereditário, presente em cromossomos autossômicos. O corpo produz pouca ou nenhuma melanina, substância que confere cor à pele: têmpele e cabelo brancos e problemas de visão. EmÁfrica, a sua vida não é nada fácil por causa dos preconceitos que sofrem

A Tanzânia é umdos países onde os albinos temem pelas suas vidas. “Quando caminhamos pelas ruas, as pessoas chamam-nos ‘dinheiro’. Dizemque o meu corpo vale milhares de dólares”, explica Jane Baithera, que nasceu comalbinismo. A pele clara e os cabelos brancos – típicos do distúrbio de pele hereditário – fazemJane sentir-se uma estranha no seu próprio país. É tambémumalvo dos traficantes de órgãos: “As nossas vidas estão em risco porque, na Tanzânia, acredita-se que usando partes do corpo de pessoas com albinismo, em poções feitas por curandeiros, as pessoas podem ficar ricas. Chega a ser irônico que, empleno século 21, a sociedade ainda acredite que temos poderes mágicos”.

Disponível em: https://www.dw.com/pt-002/a-cruel-ca%C3%A7a-aos-albinos-em-%C3%A-1frica/a-39290684. Acesso em 01 out. 2018.

No heredograma a seguir, o indivíduo V nasceu com albinismo.

Qual a probabilidade de o indivíduo IV ser portador do gene para o albinismo?

A 1.
B 1/4.
C 1/2.
D 1/3.
E 2/3.

GABARITO

INSCRIÇÃO							

01.		21.		41.	
02.		22.		42.	
03.		23.		43.	
04.		24.		44.	
05.		25.		45.	
06.		26.		46.	
07.		27.		47.	
08.		28.		48.	
09.		29.		49.	
10.		30.		50.	
11.		31.		51.	
12.		32.		52.	
13.		33.		53.	
14.		34.		54.	
15.		35.		55.	
16.		36.		56.	
17.		37.		57.	
18.		38.		58.	
19.		39.		59.	
20.		40.		60.	

COMENTÁRIO: Pela análise da genealogia chegamos a conclusão que o albinismo é uma característica genética autossômica recessiva, pois dois indivíduos normais (I e II), originam um indivíduo afetado (V). A questão é um caso de probabilidade condicional, pois já sabemos que o indivíduo IV não é albino. Sendo assim, temos que calcular a probabilidade desse indivíduo ser Aa.

Aa (I) X Aa (II)

AA Aa Aa aa

P (Aa): 2/3